PREFEITURA DA ESTÂNCIA TURÍSTICA DE IBIÚNA

E.M. PROF.ª "MÁRCIA BELMIRO DO LAGO"

ATIVIDADES DOMICILIARES

PERÍODO: dias 29 e 30/09;
01/10 e de 04 a 08/10

Nome do aluno:

RAFAEL MANJA

2º ano "B"

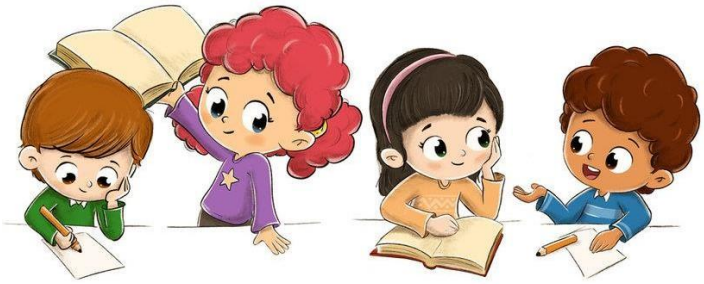

INSTRUÇÕES PARA A REALIZAÇÃO DA ATIVIDADE:

Esta é uma OPORTUNIDADE para você aprender mais!
NÃO amasse ou rasure a atividade.
Faça a atividade à lápis e com capricho.

ATENÇÃO RESPONSÁVEIS:
Ler para a criança as questões.
Auxiliar o aluno durante a realização da Atividade.

29/09/2021

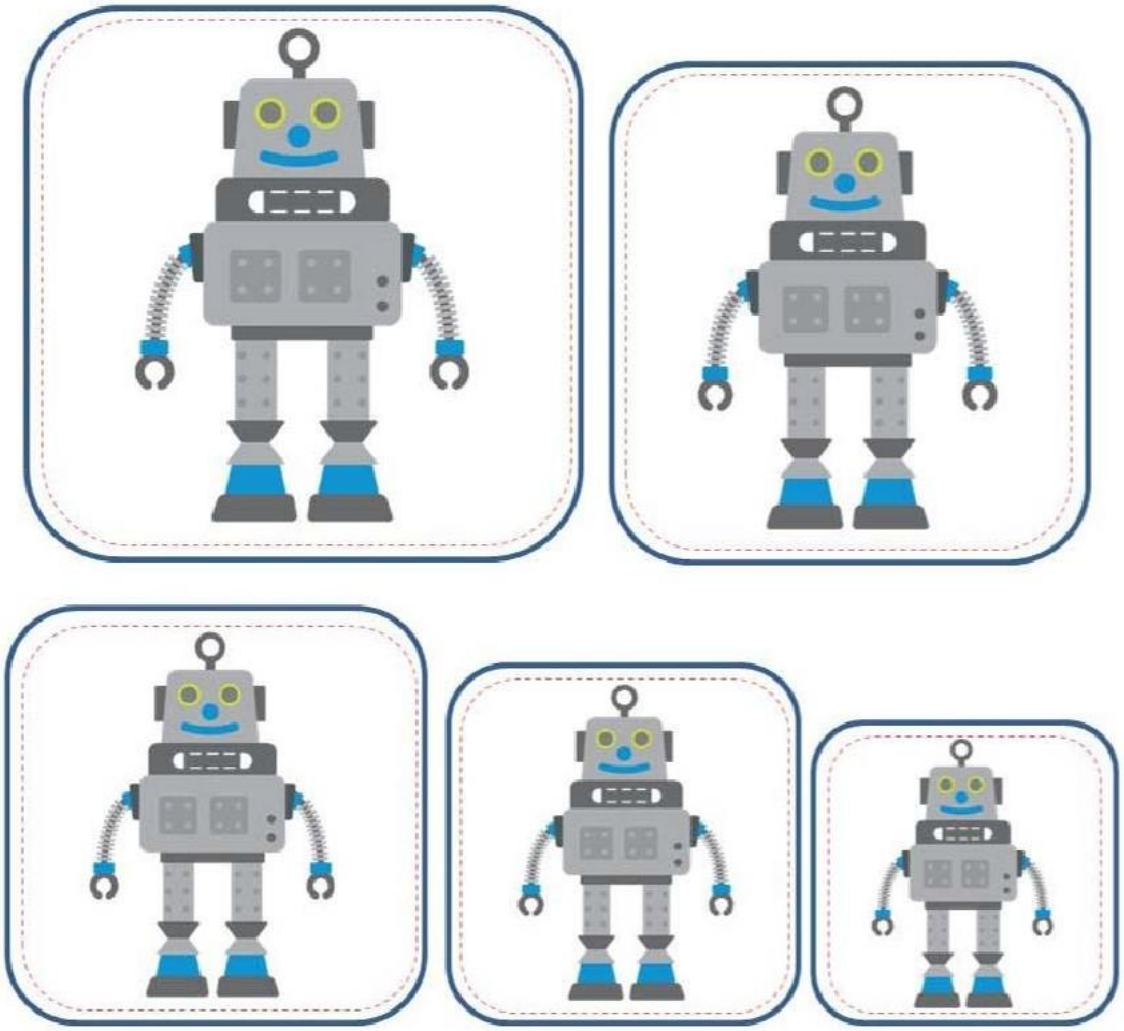

RECORTE (COM A AJUDA DE UM ADULTO) AS ILUSTRAÇÕES DOS ROBÔS, E COLE-OS NA PÁGINA SEGUINTE EM ORDEM CRESCENTE DE TAMANHO (DO MENOR PARA O MAIOR).

COLE AQUI EM ORDEM CRESCENTE OS ROBÔS QUE VOCÊ RECORTOU.

30/09/2021

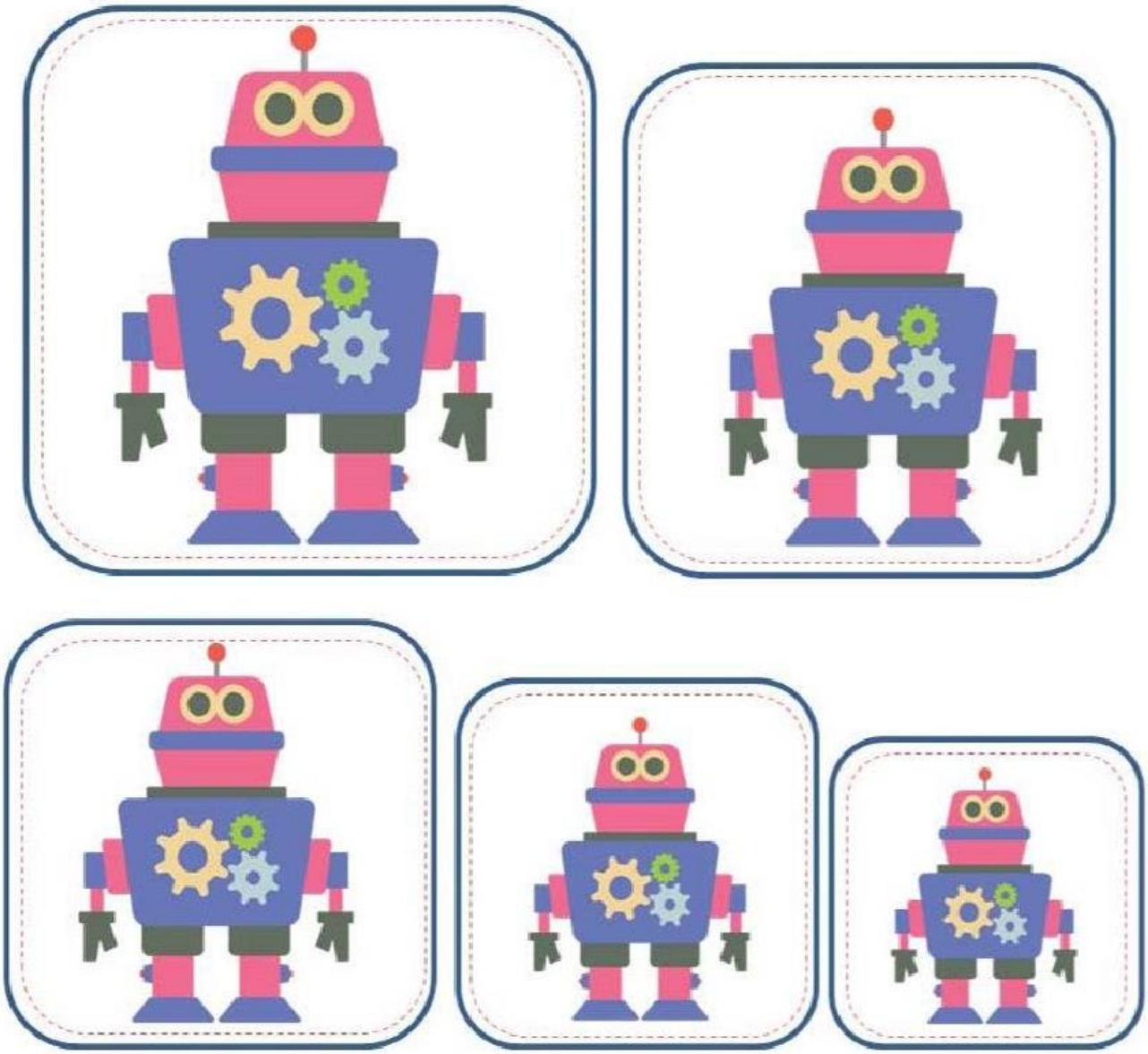

RECORTE (COM A AJUDA DE UM ADULTO) AS ILUSTRAÇÕES DOS ROBÔS, E COLE-OS NA PÁGINA SEGUINTE EM ORDEM DECRESCENTE DE TAMANHO (DO MAIOR PARA O MENOR).

COLE AQUI EM ORDEM DECRESCENTE OS ROBÔS QUE VOCÊ RECORTOU.

01/10/2021

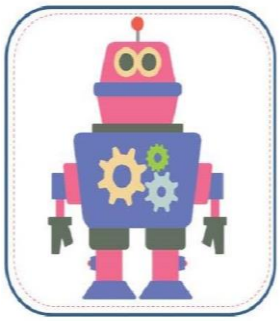

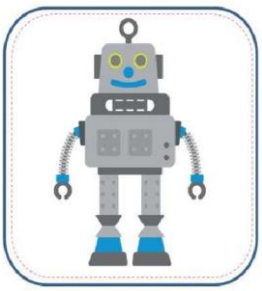

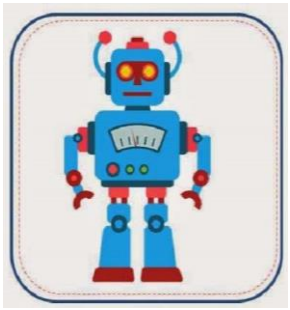

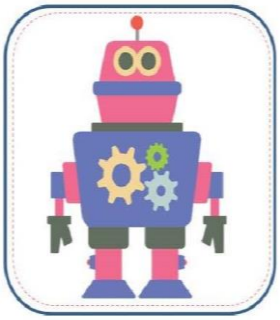

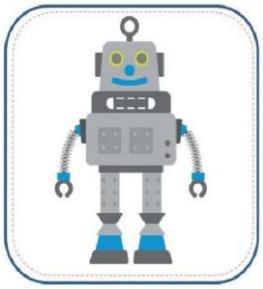

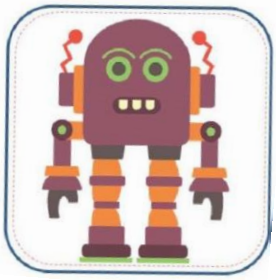

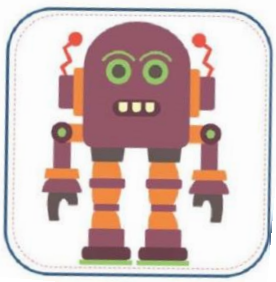

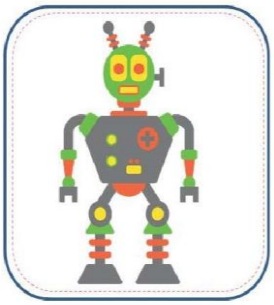

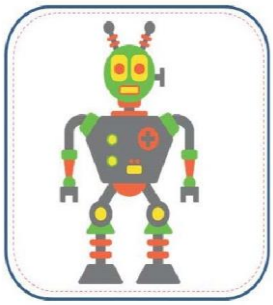

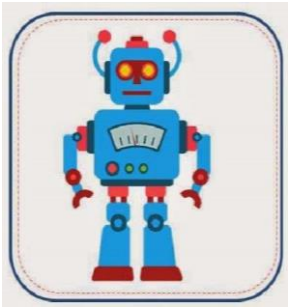

LIGUE AS FIGURAS IGUAIS.

04/10/2021

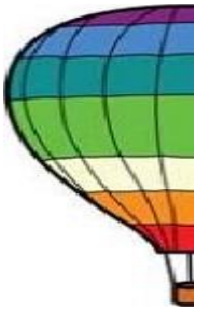

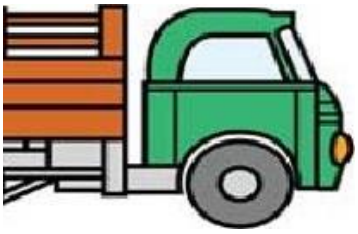

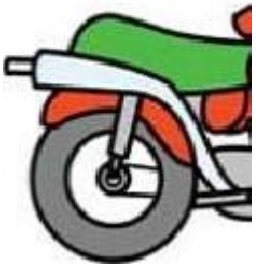

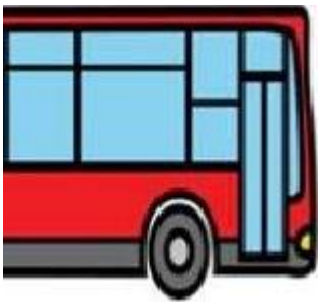

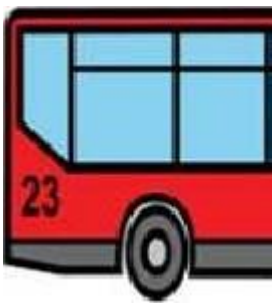

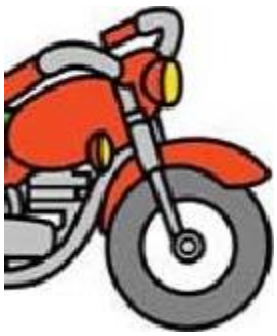

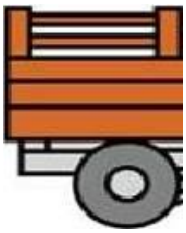

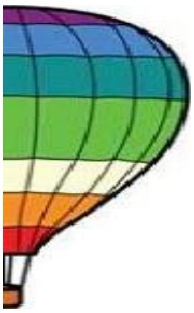

LIGUE A PARTE QUE COMPLETA CADA UM DOS MEIOS DE TRANSPORTE ILUSTRADOS ABAIXO, E COM A AJUDA DE UM ADULTO REPITA O NOME DE CADA UM DELES (SE QUISER PODE ENCAMINHAR UM ÁUDIO PARA A PROFESSORA REPETINDO OS NOMES).

05/10/2021

COM A AJUDA DE UM ADULTO RECORTE E COLE AS PARTES COLORIDAS NO LUGAR CORRESPONDENTE.

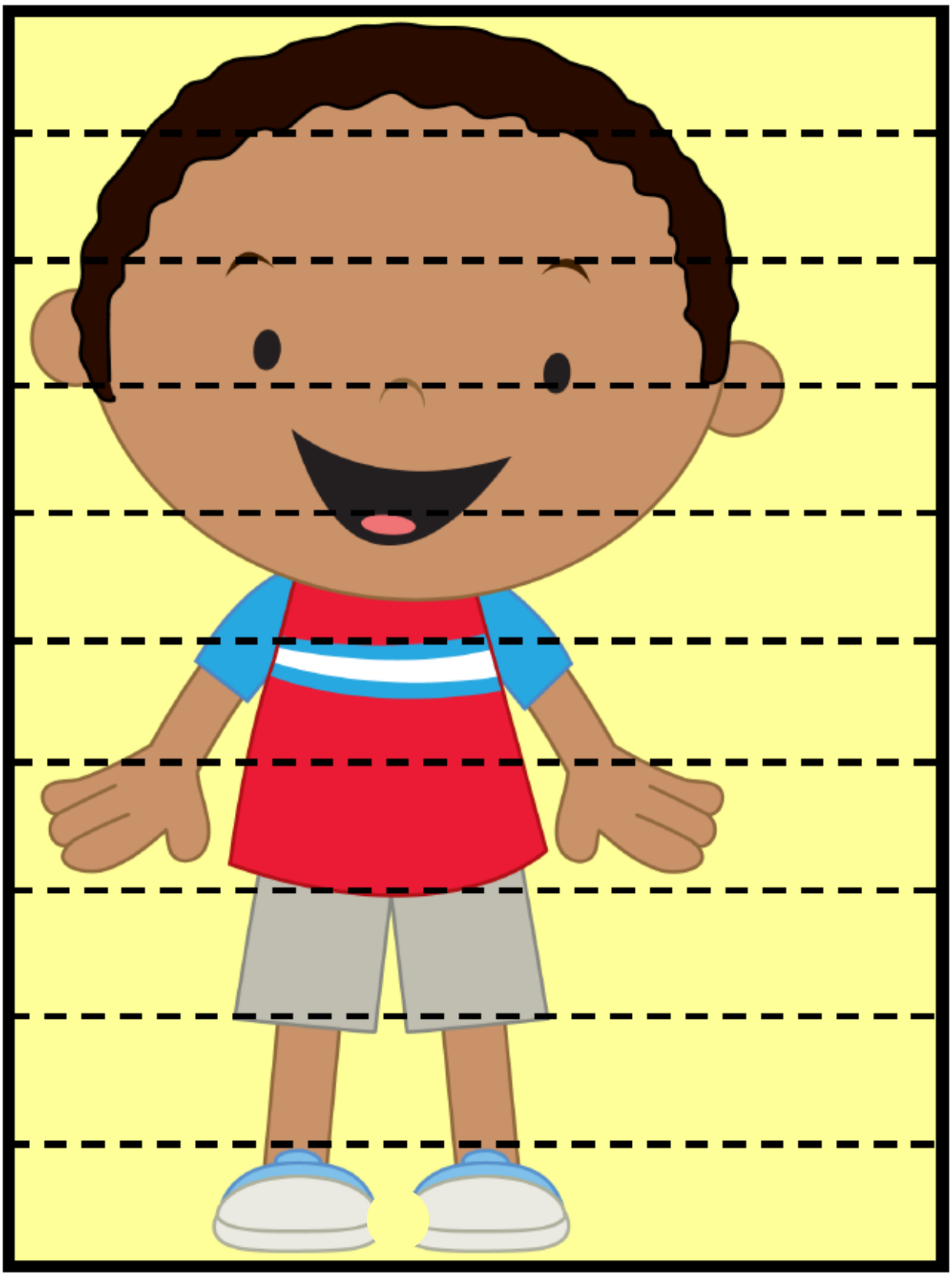

COLE AQUI O SEU QUEBRA-CABEÇA

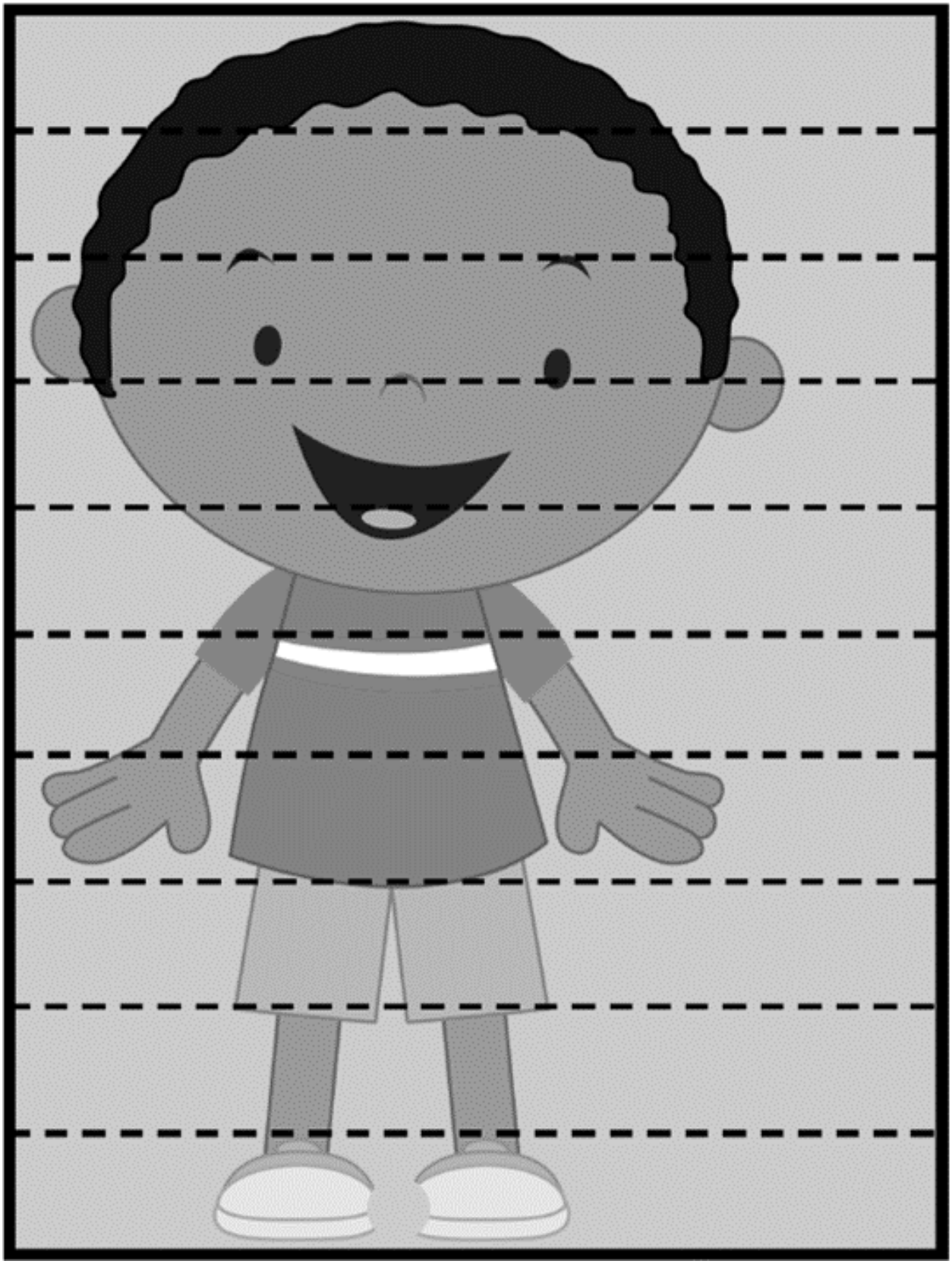

06/10/2021

FAÇA O QUE SE PEDE:

PINTE O ANIMAL MAIS PESADO.

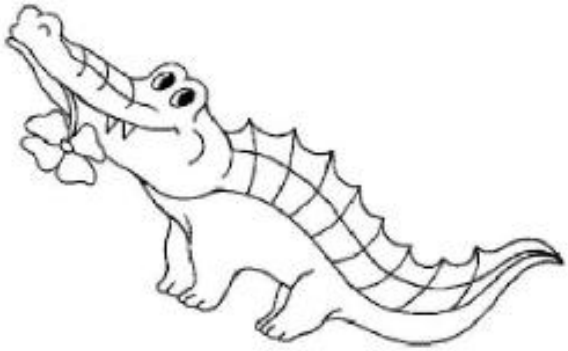

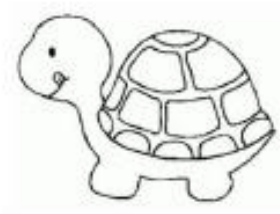

CIRCULE O ANIMAL MAIOR.

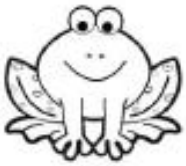

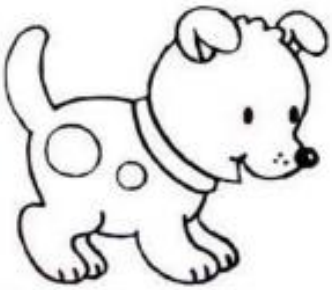

FAÇA UM “X” NO ANIMAL QUE VOA.

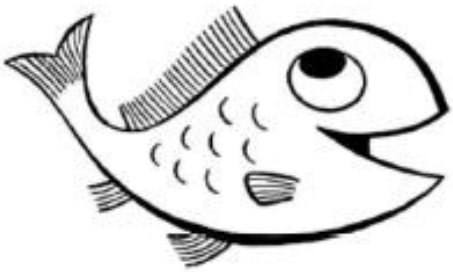

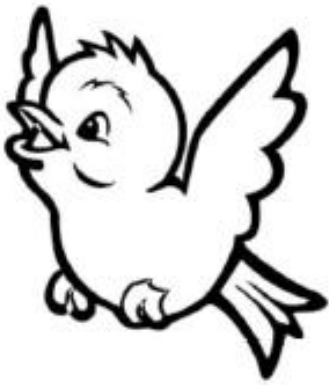

07/10/2021

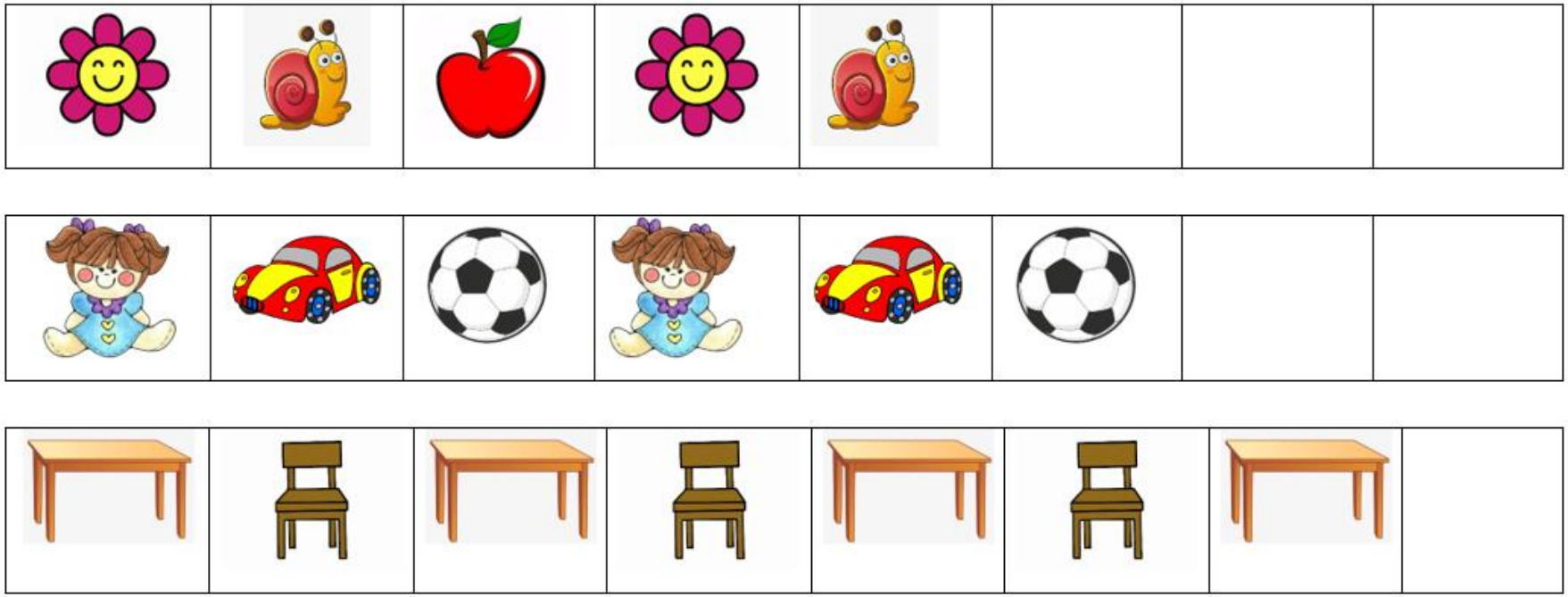

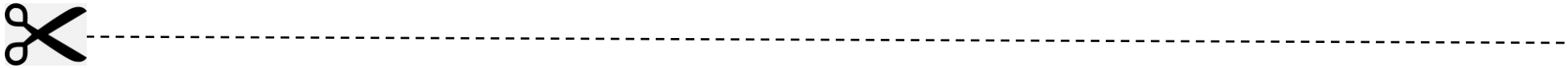

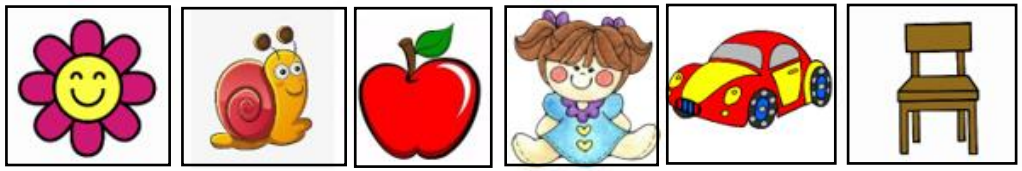

RECORTE AS FIGURAS INDICADAS E COLE CORRETAMENTE DANDO CONTINUIDADE NAS SEQUÊNCIAS.

08/10/2021

ASSINALE O NÚMERO QUE REPRESENTA A QUANTIDADE DE ELEMENTOS DE CADA CONJUNTO:

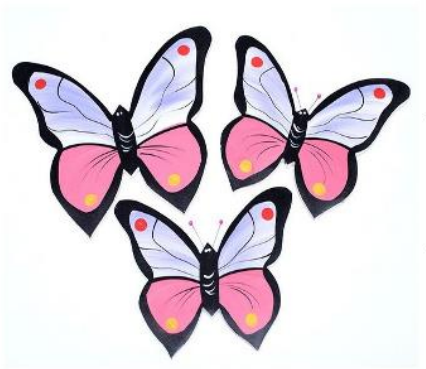

	2
	3
	5

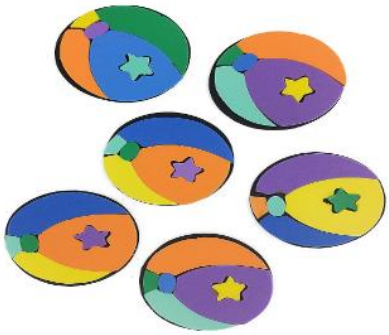

	6
	1
	8

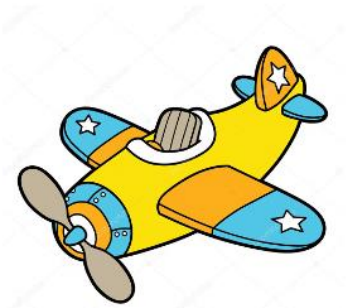

	7
	4
	1

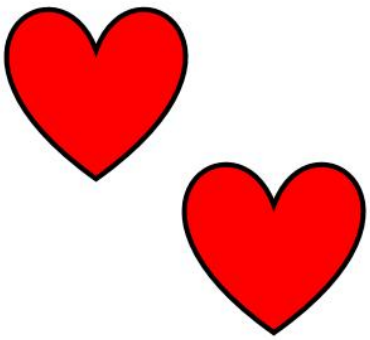

	2
	1
	6

REFERÊNCIAS

PARA A ELABORAÇÃO DESTA APOSTILA FORAM CONSULTADOS:
https://br.pinterest.com
https://www.espacoprofessor.com
http://cantinhodosaber.com.br