Prefeitura da Estância Turística de IBIÚNA
TRANSFORMAÇÃO RESPONSÁVEL. CUIDANDO DE PESSOAS.
SECRETARIA DE EDUCAÇÃO

E.M. CLÉLIA CARMELO DA SILVA

PROFESSORA: Lina Rosa

1º ANO A

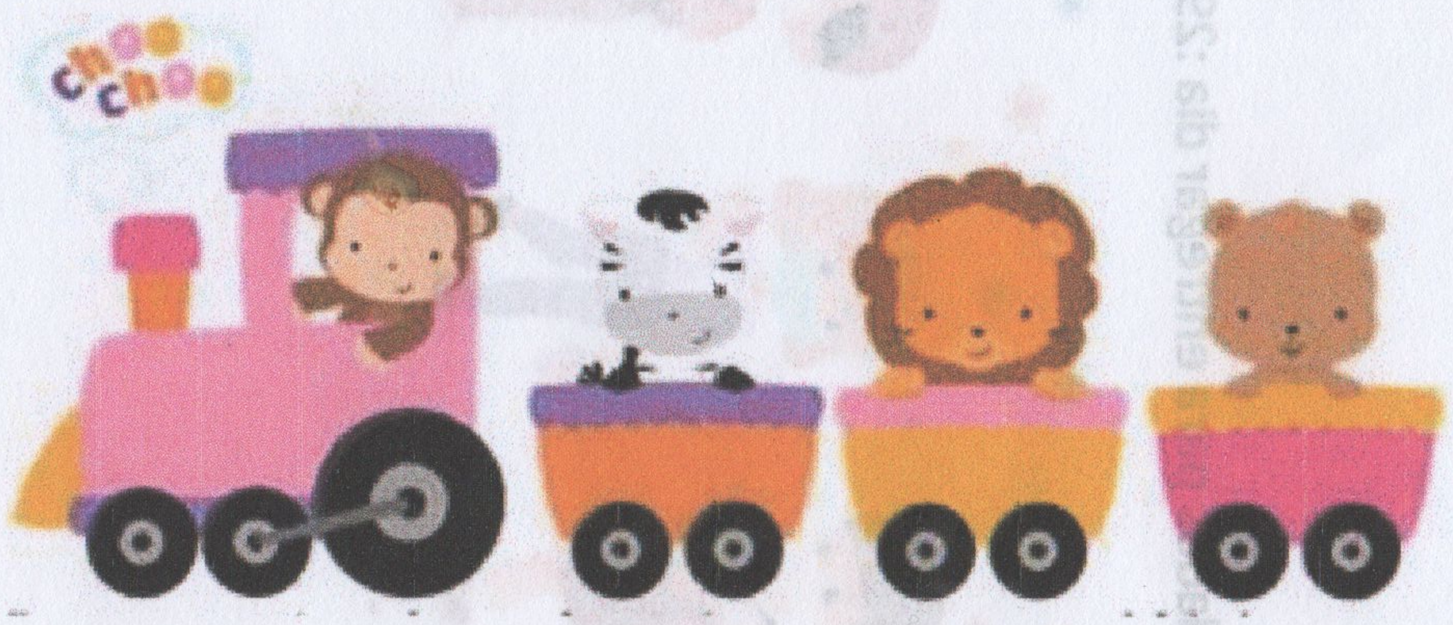

13ª APOSTILA – 4º BIMESTRE

ATIVIDADES REFERENTES AOS DIAS: 18,19,20,21,22,25,26,27,28,29/10.

03,04,05/11

DATA DA DEVOLUÇÃO DA APOSTILA: 08/11/2021

CIÊNCIAS

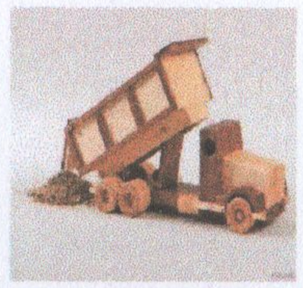

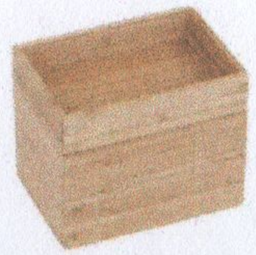

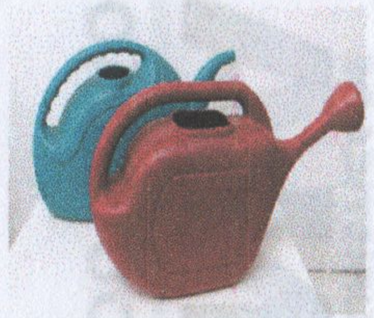

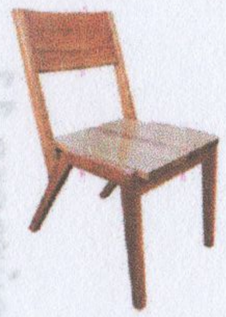

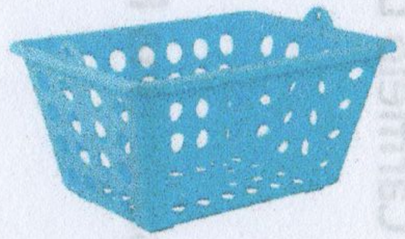

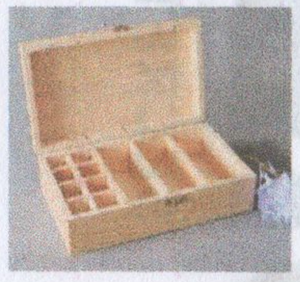

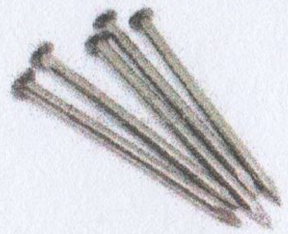

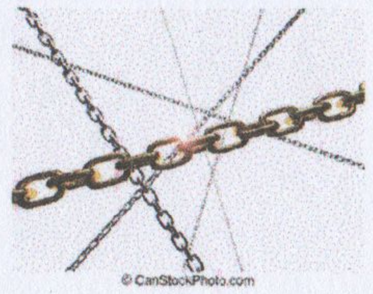

1º- CIRCULE OS MATERIAIS QUE SÃO FABRICADOS COM MADEIRA.

FONTE: IMAGENS RETIRADAS DA INTERNET

Prefeitura da Estância Turística de IBIÚNA
TRANSFORMAÇÃO RESPONSÁVEL. CUIDANDO DE PESSOAS.
SECRETARIA DE EDUCAÇÃO

E.M. CLÉLIA CARMELO DA SILVA

PROFESSORA: Lina Rosa

1º ANO A

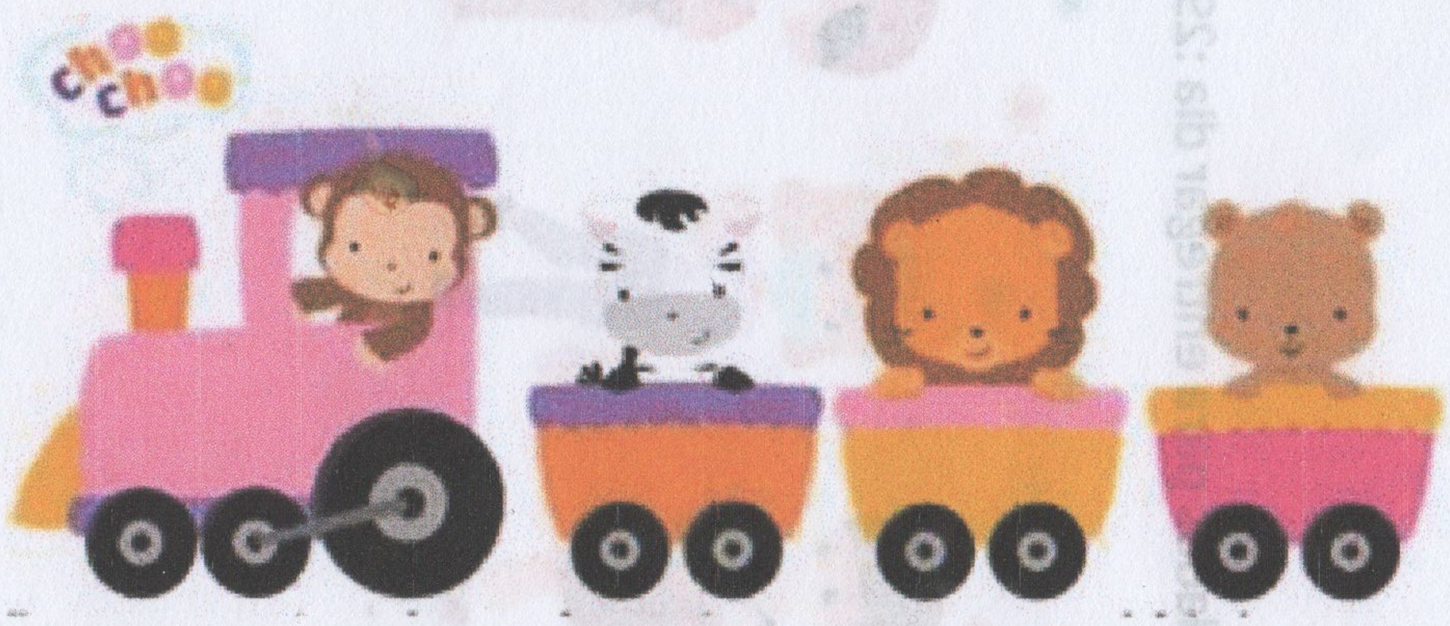

13ª APOSTILA – 4º BIMESTRE

ATIVIDADES REFERENTES AOS DIAS: 18,19,20,21,22,25,26,27,28,29/10.

03,04,05/11

DATA DA DEVOLUÇÃO DA APOSTILA: 08/11/2021

CIÊNCIAS

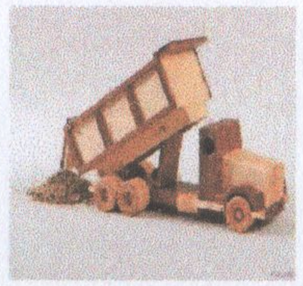

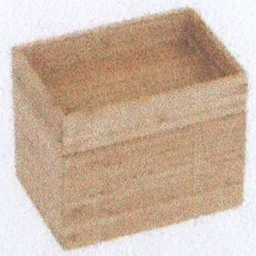

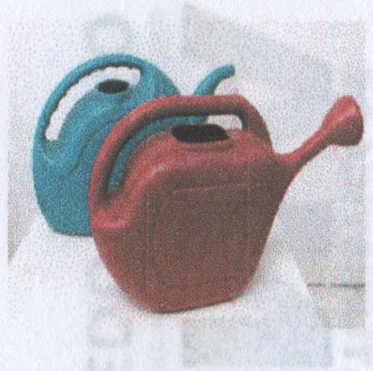

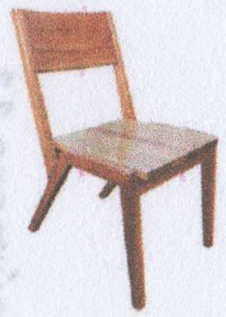

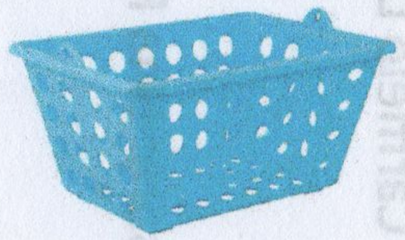

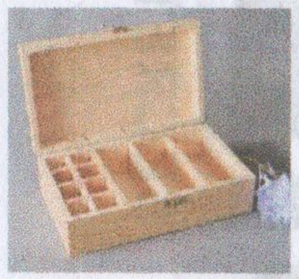

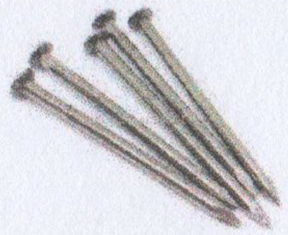

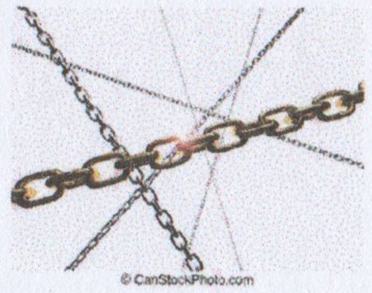

1º- CIRCULE OS MATERIAIS QUE SÃO FABRICADOS COM MADEIRA.

FONTE: IMAGENS RETIRADAS DA INTERNET

OBSERVE OS BRINQUEDOS ABAIXO E DEPOIS CLASSIFIQUE-OS DE ACOEDO COM O MATERIAL QUE FORAM FABRICADOS.

PLÁSTICO MADEIRA METAL VIDRO

TECIDO PAPEL BORRACHA

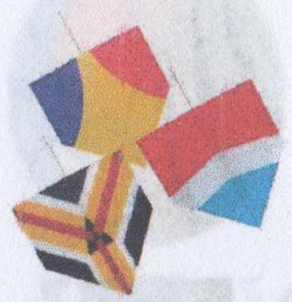

_____

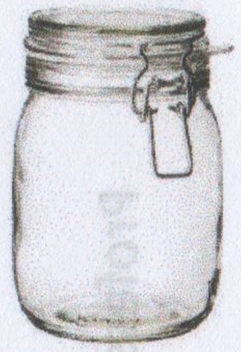

_____

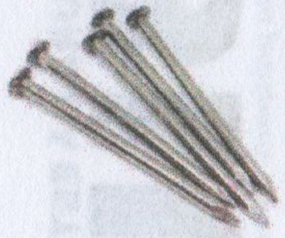

_____

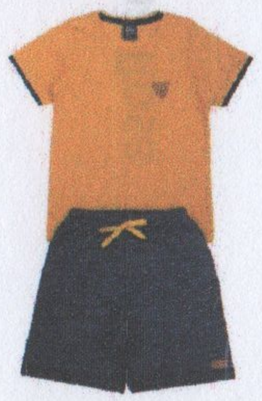

_____

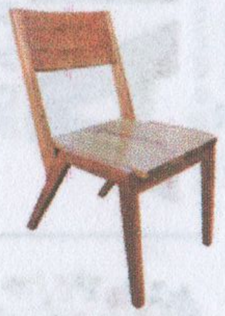

_____

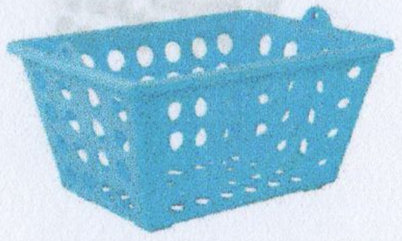

_____

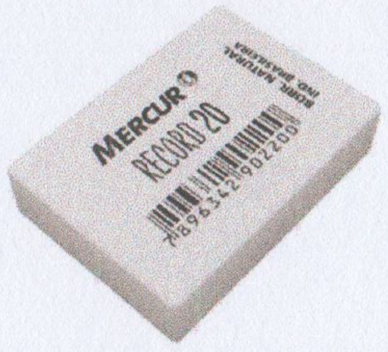

_____

FONTE: LIVE WORKSHEET

LÍNGUA PORTUGUESA

1-FAÇA A CORRESPONDÊNCIA E ESCREVA A SÍLABA INICIAL DE CADA PALAVRA.

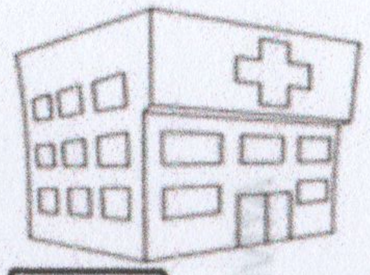

☐ SPITAL

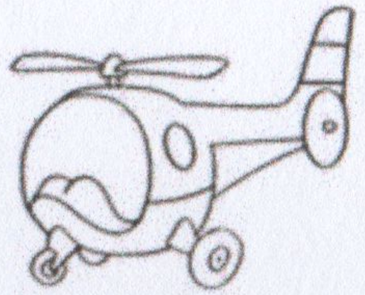

☐ LICÓPTERC

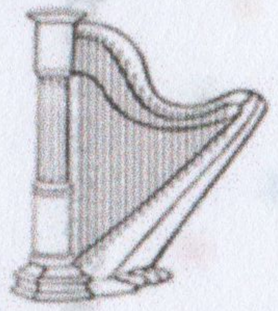

☐ RPA

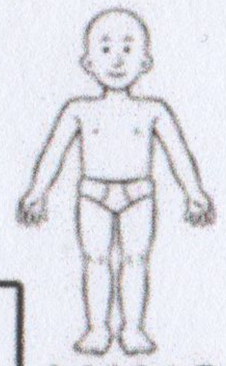

☐ MANO

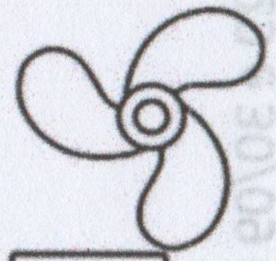

☐ LICE

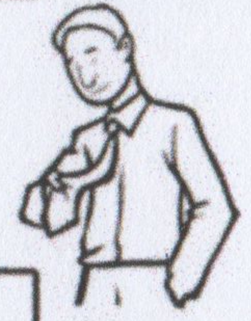

☐ MEM

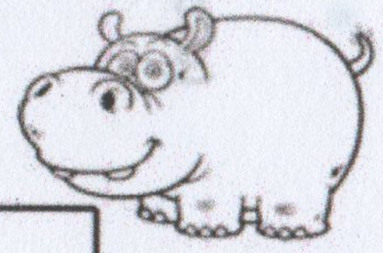

☐ POPÓTAMO

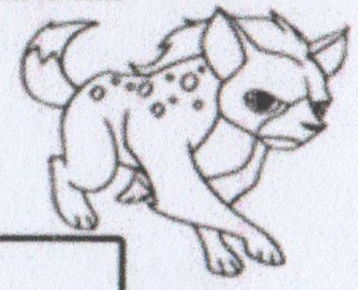

☐ ENA

HA

HE

HI

HO

HU

FONTE: A ARTE DE ENSINAR E APRENDER. COM

MATEMÁTICA

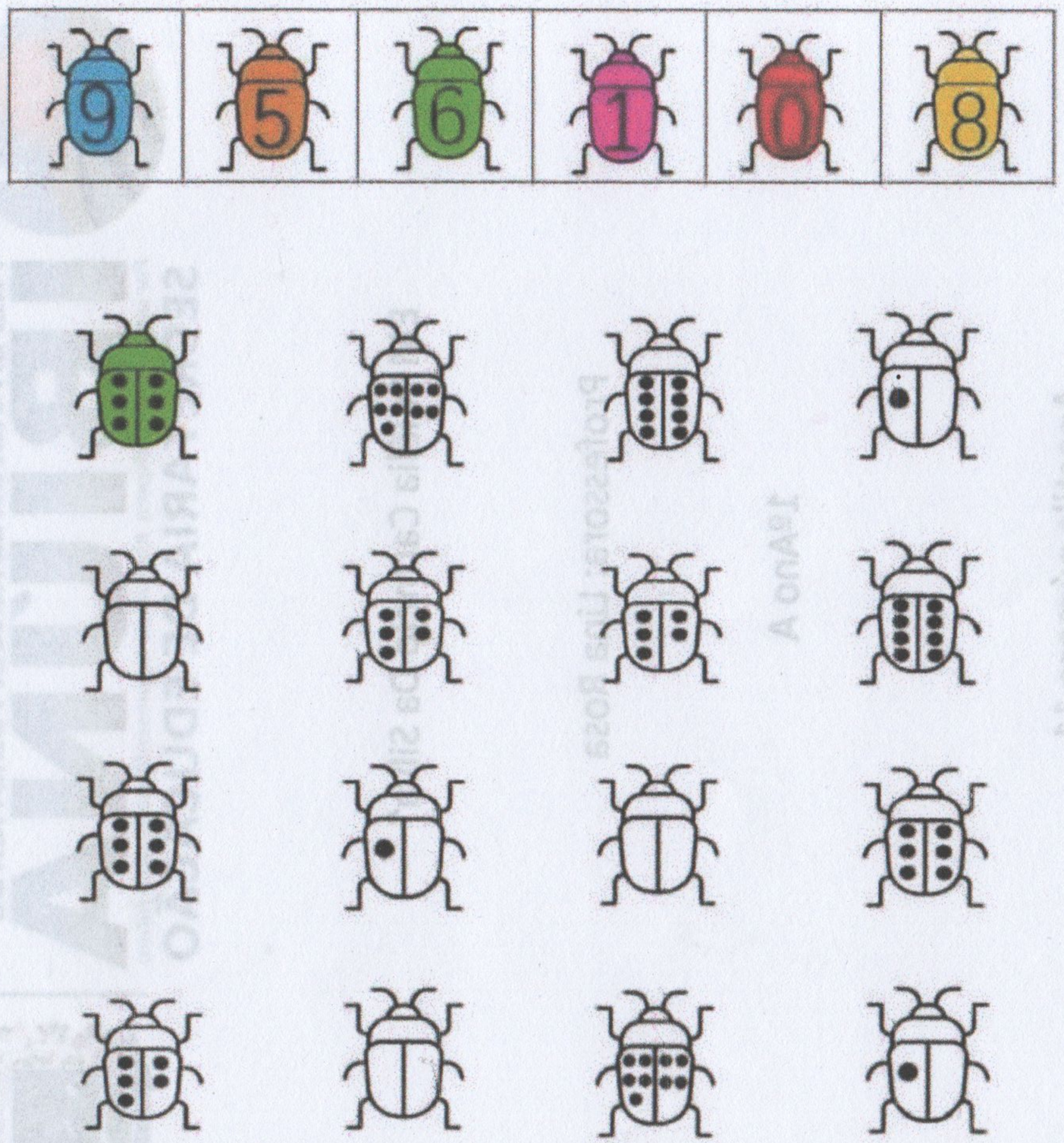

PINTE CONFORME O DESTAQUE. RELACIONE A COR (NÚMERO) REFERENTE A QUANTIDADE DE BOLINHAS.

www.miniparmak.com

LÍNGUA PORTUGUESA

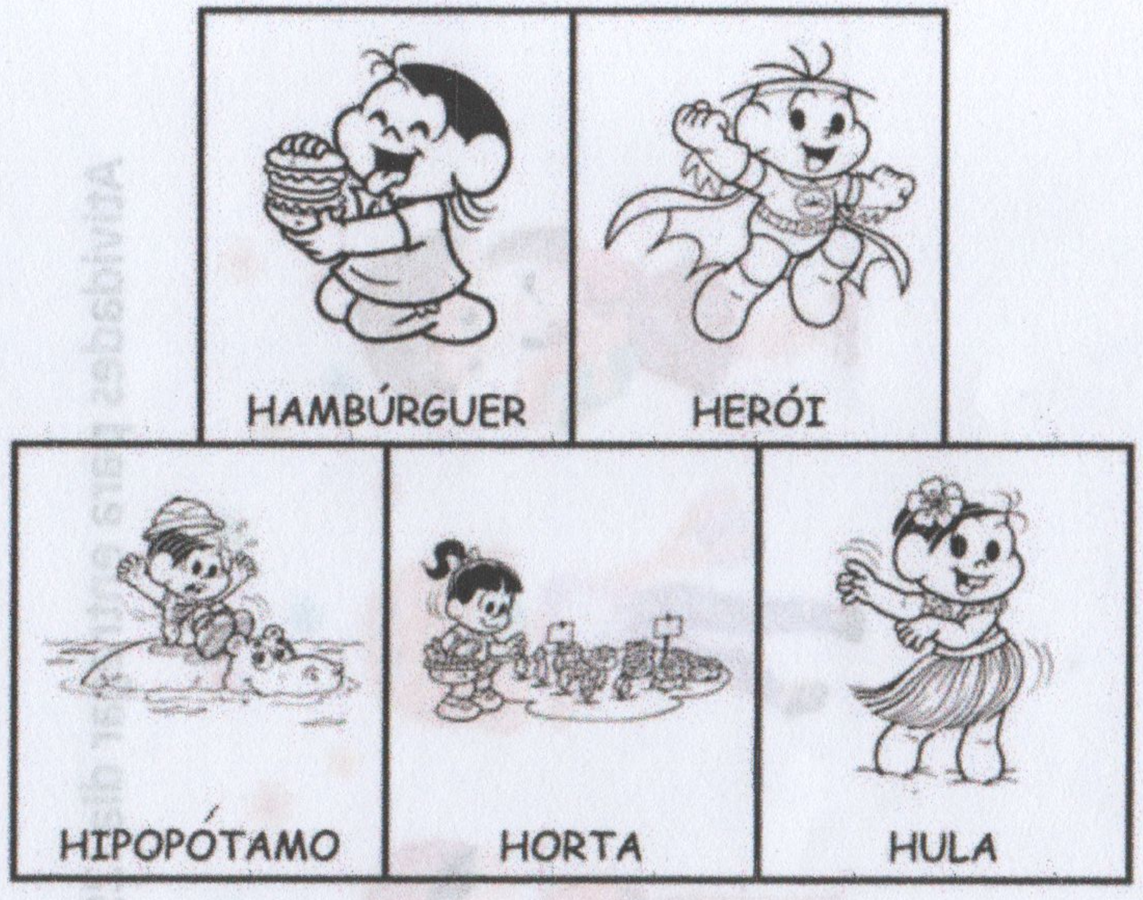

VAMOS BRINCAR DE CAÇA-PALAVRAS? USE UMA COR DIFERENTE PARA CADA PALAVRA QUE ENCONTRAR.

H	A	M	B	Ú	R	G	U	E	R
G	V	I	H	E	R	Ó	I	A	R
H	I	P	O	P	Ó	T	A	M	O
N	F	D	H	O	R	T	A	P	Y
R	A	G	I	H	U	L	A	S	L

FONTE: ALFABETIZANDO COM MÔNICA E TURMA

Mistura de Alegria

ATIVIDADE LEGAL H

CIRCULE A PALAVRA DE ACORDO COM O NOME DE CADA FIGURA:

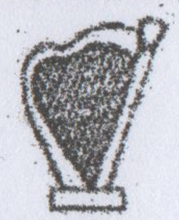	HORA HOJE HARPA
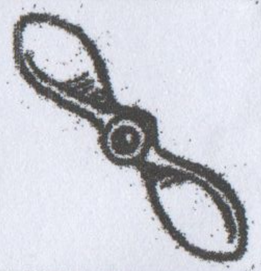	HÉLICE HOMEM HORA
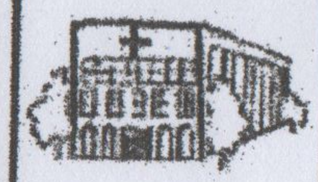	HINO HOSPITAL HORTA
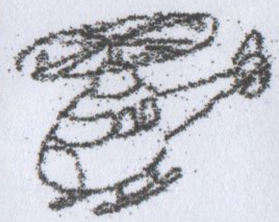	HIENA HORA HELICÓPTERO
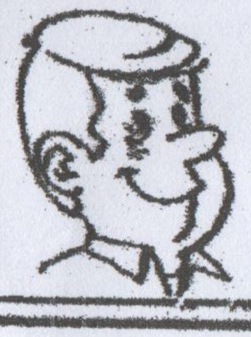	HOJE HOMEM HORA
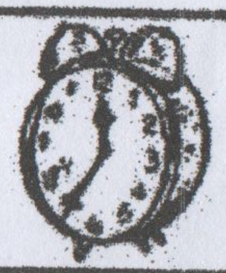	HORA HOMEM HIENA
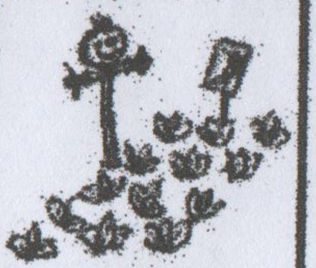	HOTEL HINO HORTA
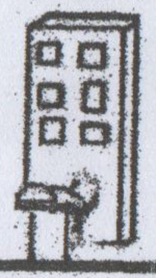	HOTEL HOMEM HARPA
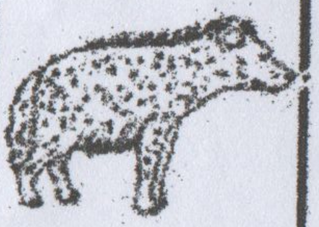	HÉLICE HIENA HINO
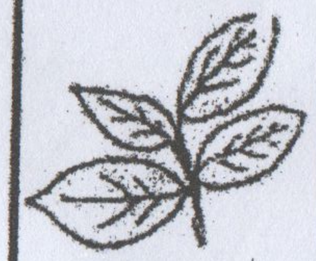	HOMEM HORTELÃ HOJE

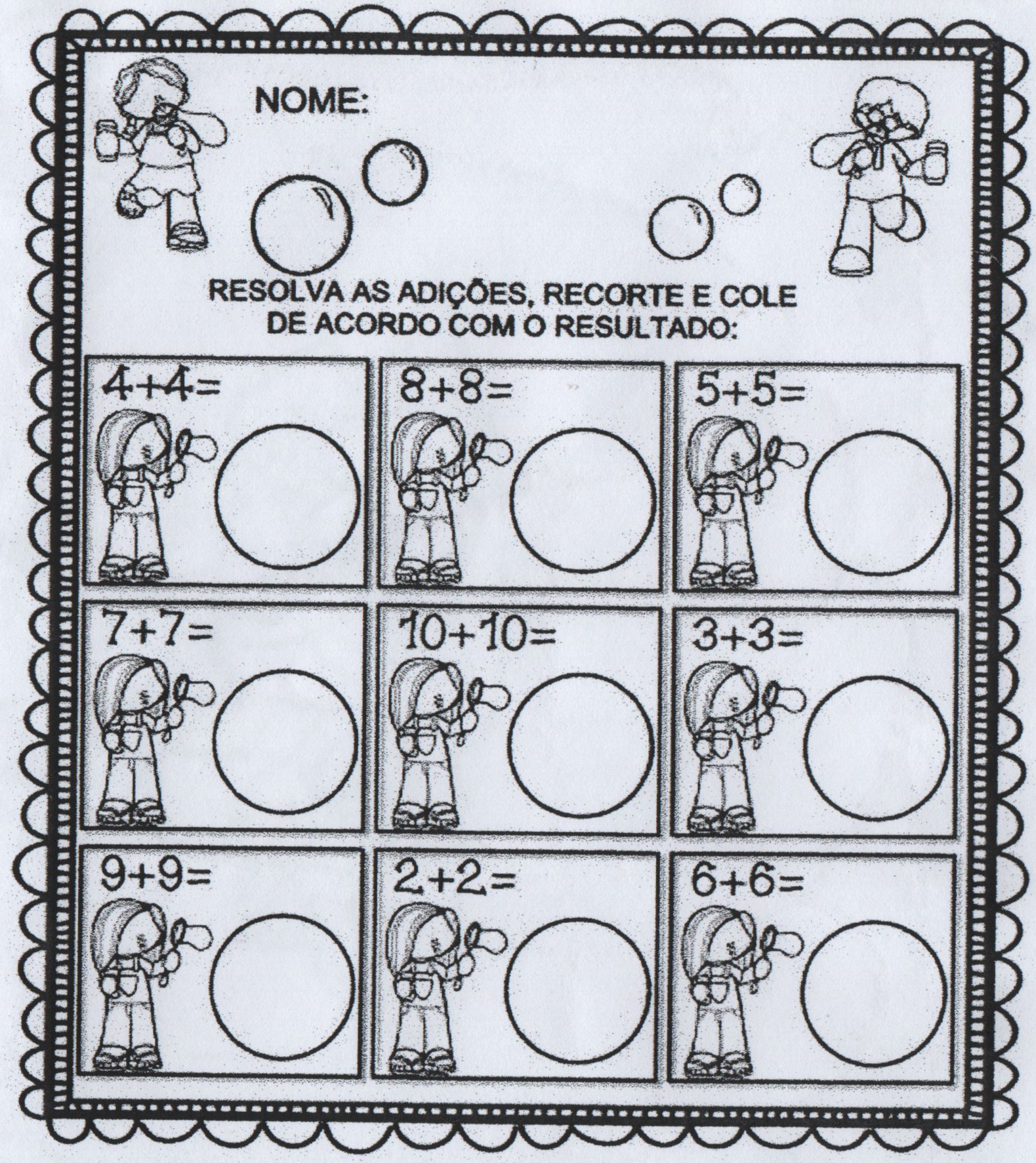

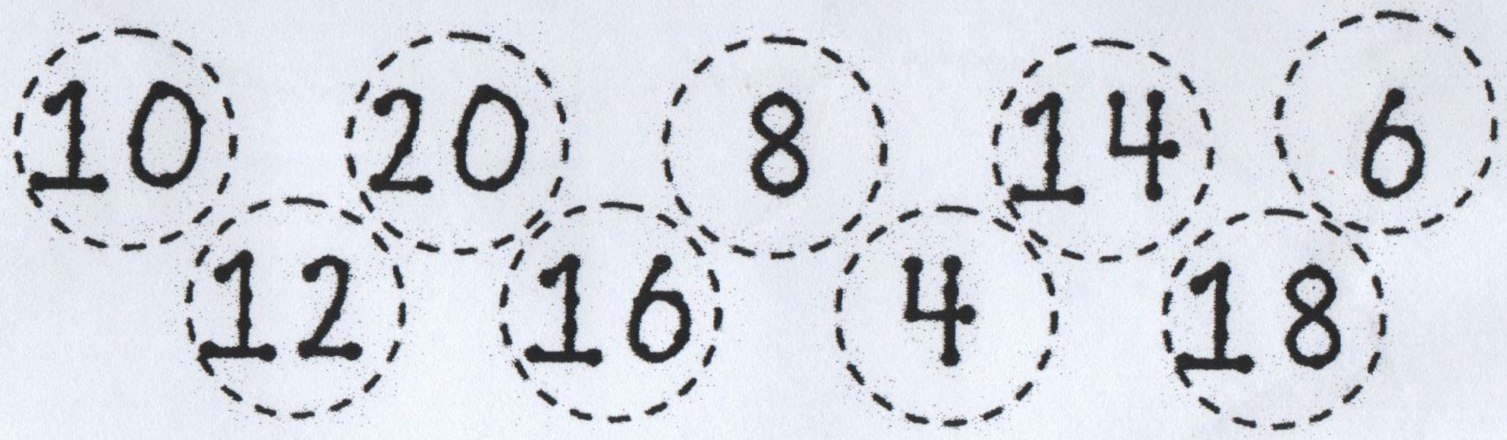

HISTÓRIA

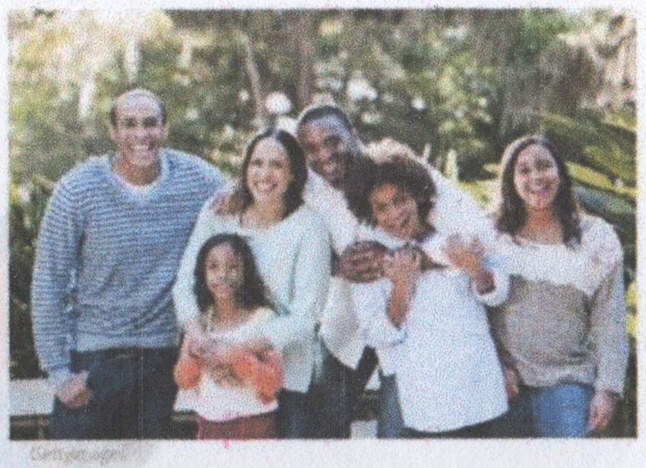

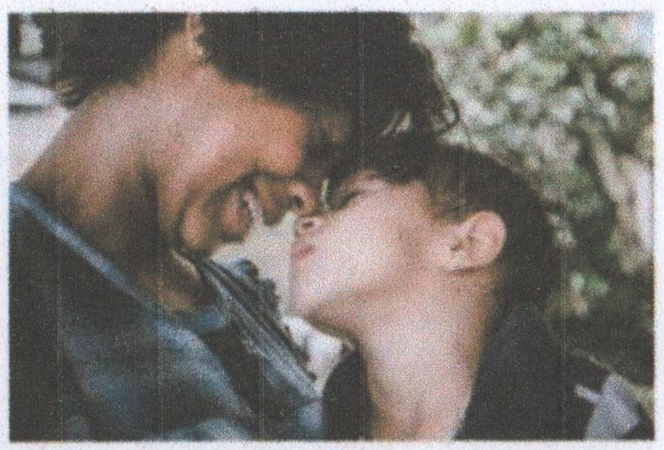

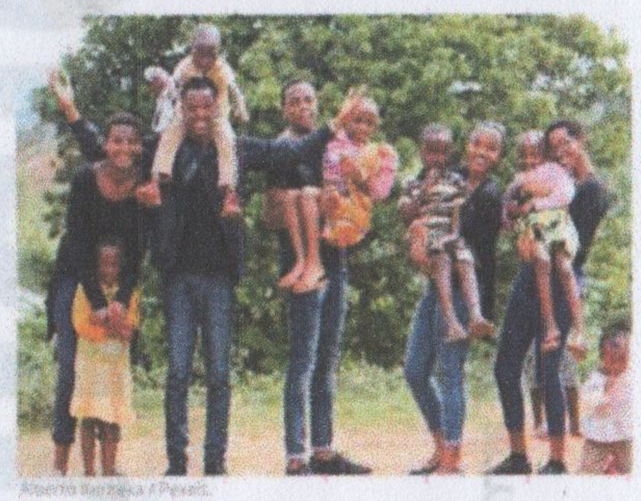

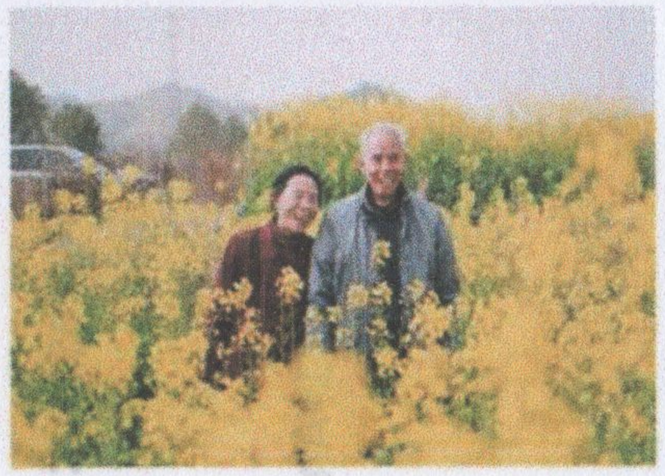

OBSERVE AS IMAGENS.

1º- O QUE ESSAS IMAGENS REPRESENTAM?

_____

2º- E A SUA FAMÍLIA COMO É? GRANDE OU PEQUENA? ESCREVA NO QUADRADINHO ABAIXO QUANTAS PESSOAS FORMAM A SUA FAMÍLIA.

FONTE: SITE NOVA ESCOLA

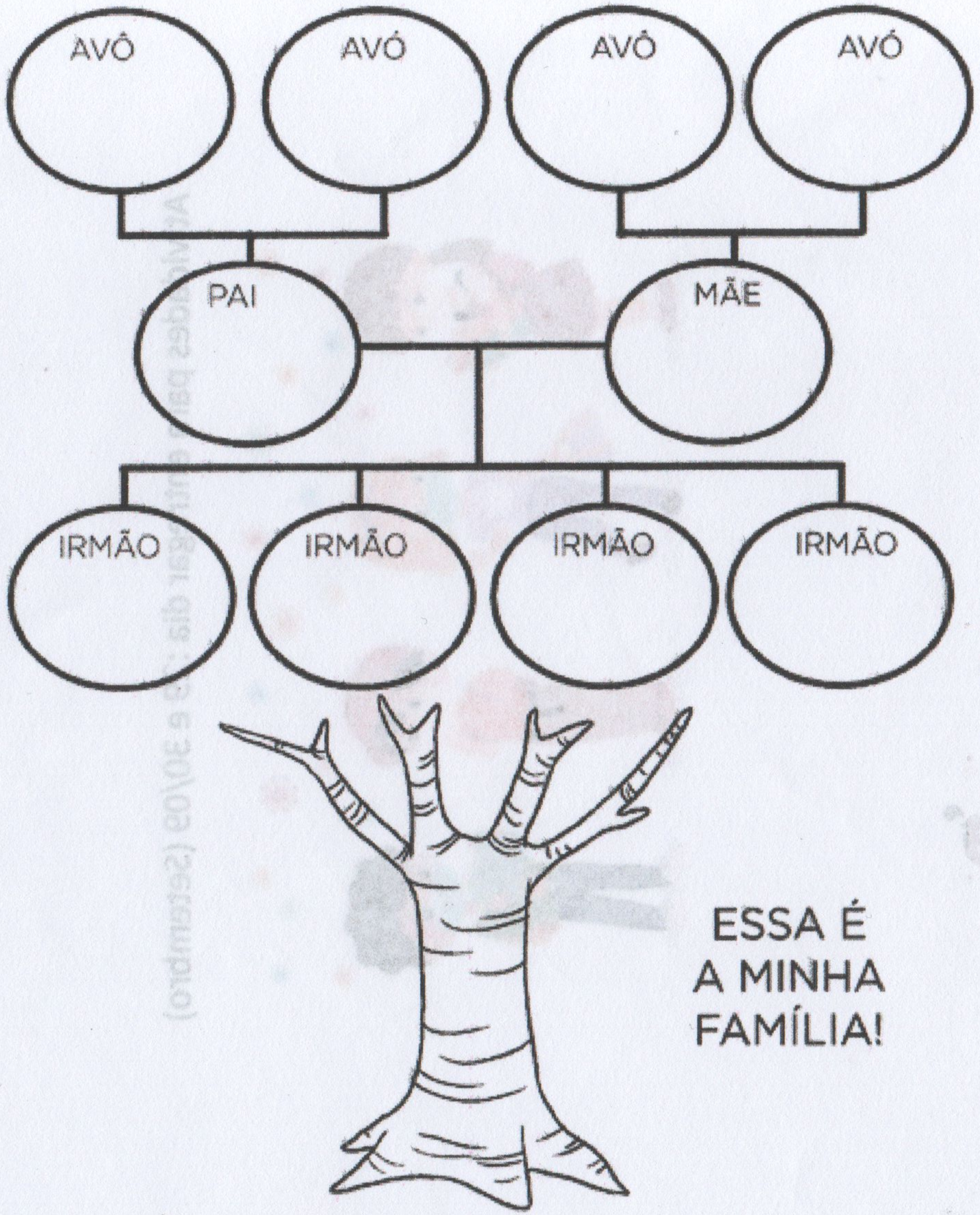

VAMOS MONTAR UMA ARVORE GENEALÓGICA DA SUA FAMÍLIA ESCREVENDO O NOME DE CADA MEMBRO:

FONTE: SITE SÓ ATIVIDADES

LÍNGUA PORTUGUESA

COM AJUDA DE UM ADULTO LEIA O TEXTO ABAIXO E RESPONDA AS PERGUNTAS:

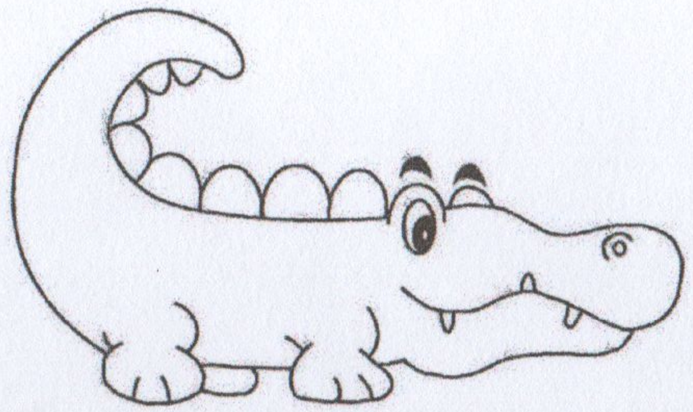

O JACARÉ JOÃO

O JACARÉ JOÃO É MUITO BRINCALHÃO. ELE GOSTA DE BRINCAR DE BOLA NO LAGO COM O JAVALI JULIANO, A JOANINHA JOANA E O JABUTI JOSÉ . ELE TAMBÉM GOSTA DE COMER FRUTAS COMO: JACA, CAJU, JILÓ, MARACUJÁ, E JAMBOLÃO .

O JACARÉ JOÃO TEM UMA CASA MUITO LINDA. DA JANELA ELE VÊ UM JARDIM CHEIO DE FLORES DE JASMIM. DENTRO DA CASA DELE TEM UMA JARRA, JOIAS E UM JORNAL QUE ELE LÊ TODAS AS MANHÃS COMENDO JUJUBAS. QUANDO PRECISA IR TRABALHAR ELE DIRIGE SEU JIPE . O JACARÉ JOÃO É FELIZ DE MONTÃO.

EMMANUEL SANTANA

1º- QUAL O NOME DO JACARÉ?

( ) JOAQUIM

( ) JOÃO

( ) JULIANO

2º- COM QUEM O JACARÉ JOÃO BRINCA NO LAGO?

( ) JAVALI, JOANINHA, JABUTI

( ) JACA, CAJU, MARACUJÁ E JAMBOLÃO.

3º- O JACARÉ JOÃO GOSTA DE COMER FRUTAS, ESCREVA QUAIS SÃO ESSAS FRUTAS.

_____

_____

4º- E VOCÊ GOSTA DE COMER FRUTAS? DESENHE ABAIXO SUAS FRUTAS PREFERIDAS.

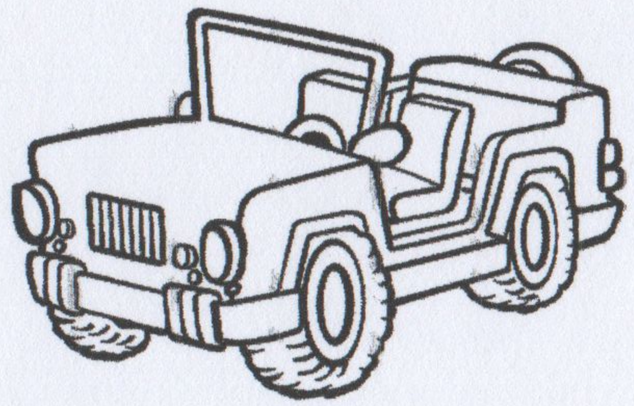

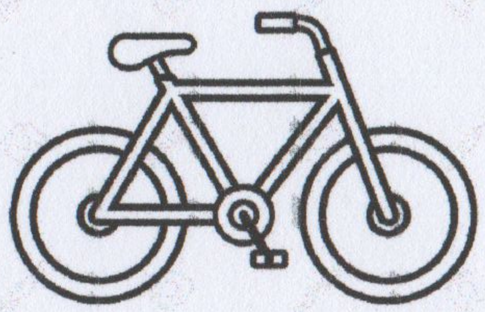

5º- PINTE O MEUI DE TRANSPORTE QUE O JACARÉ USA PARA IR TRABALHAR,

FONTE: EMANUEL REFORÇO ESCOLAR

MATEMÁTICA

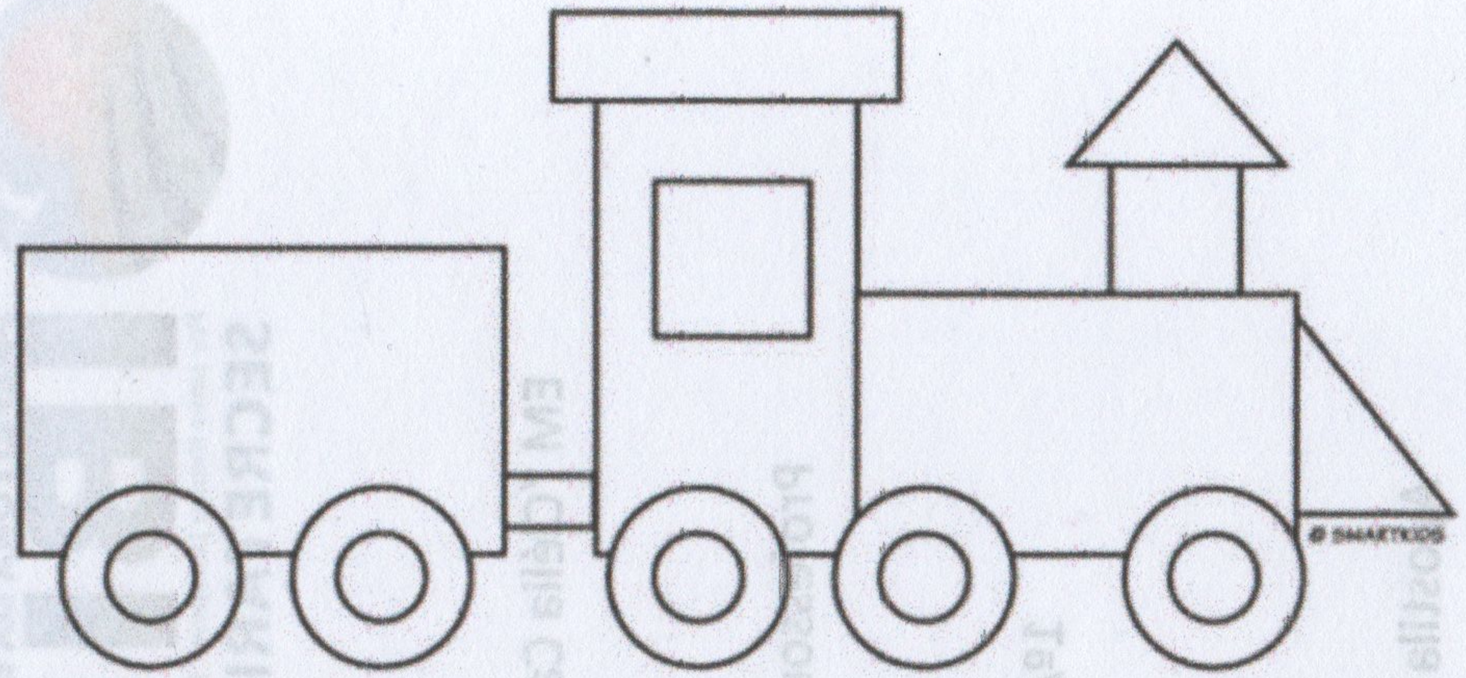

PINTE OS QUADRADOS DE AMARELO

PINTE OS TRIÂNGULOS DE AZUL

PINTE OS CÍRCULOS DE VERDE

PINTE OS RETÂNGULOS DE VERMELHO

a) O DESENHO TEM QUANTOS QUADRADOS?

b) O DESENHO TEM QUANTOS TRIÂNGULOS?

c) O DESENHO TEM QUANTOS CÍRCULOS?

d) O DESENHO TEM QUANTOS RETÂNGULOS?

FONTE: ACESSABER

LÍNGUA PORTUGUESA

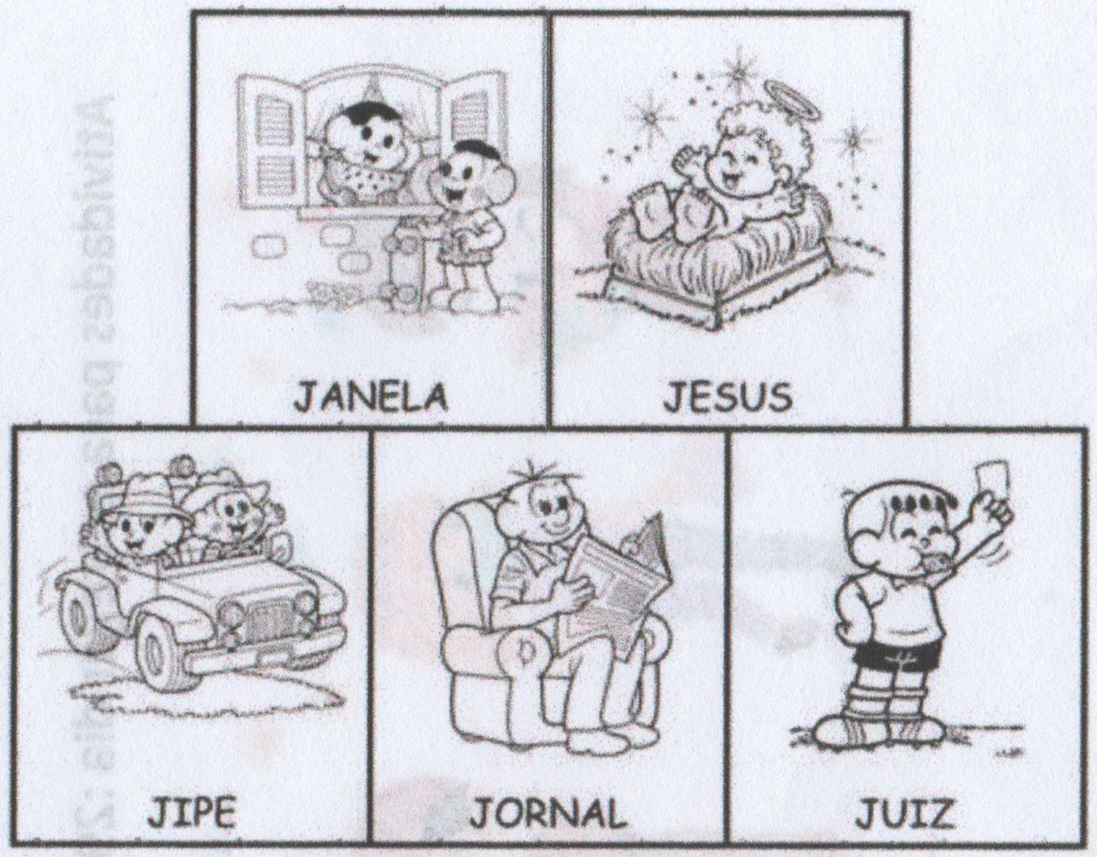

VAMOS BRINCAR DE CAÇA-PALAVRAS? USE UMA COR DIFERENTE PARA CADA PALAVRA QUE ENCONTRAR.

S	W	J	A	N	E	L	A	E	U
G	V	I	J	E	S	U	S	A	R
J	I	P	E	M	T	R	K	D	M
N	H	J	O	R	N	A	L	P	Y
R	J	U	I	Z	D	K	R	S	L

FONTE: ALFABETIZANDO COM MÔNICA E TURMA

MATEMÁTICA

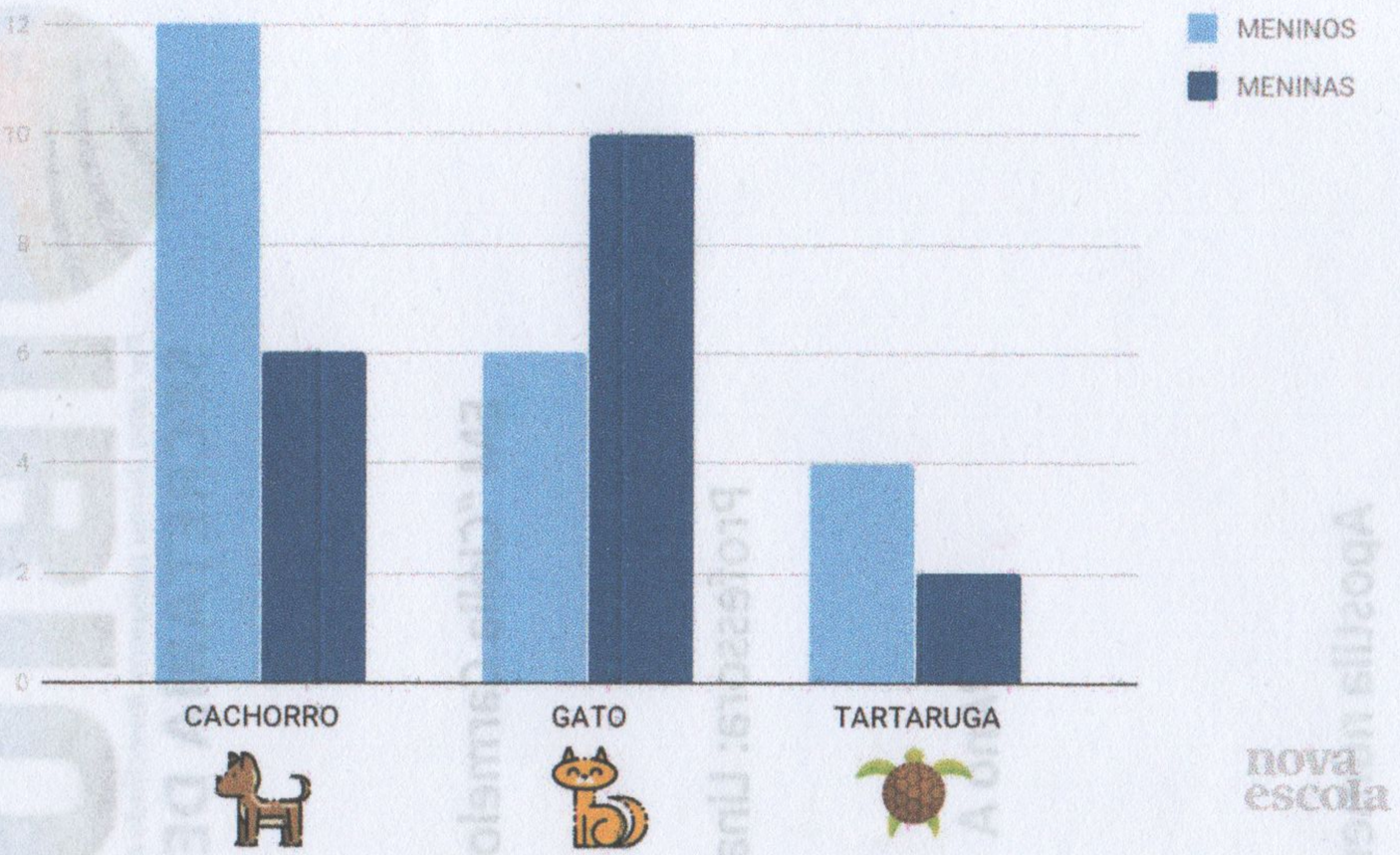

OBSERVE OS ANIMAIS DE ESTIMAÇÃO PREFERIDOS DE MENINAS E MENINOS DA TURMA DE GUILHERME:

1º- ESSE GRÁFICO TRATA DE QUE ASSUNTO?

( ) ANIMAIS

( ) DOCES

( ) BRINQUEDOS

2º- DE ACORDO COM O GRÁFICO QUAL ANIMAL FOI MAIS VOTADO PELOS MENINOS DA TURMA?

( ) GATO

( ) CACHORRO

( ) TARTARUGA

FONTE: SITE NOVA ESCOLA

LÍNGUA PORTUGUESA

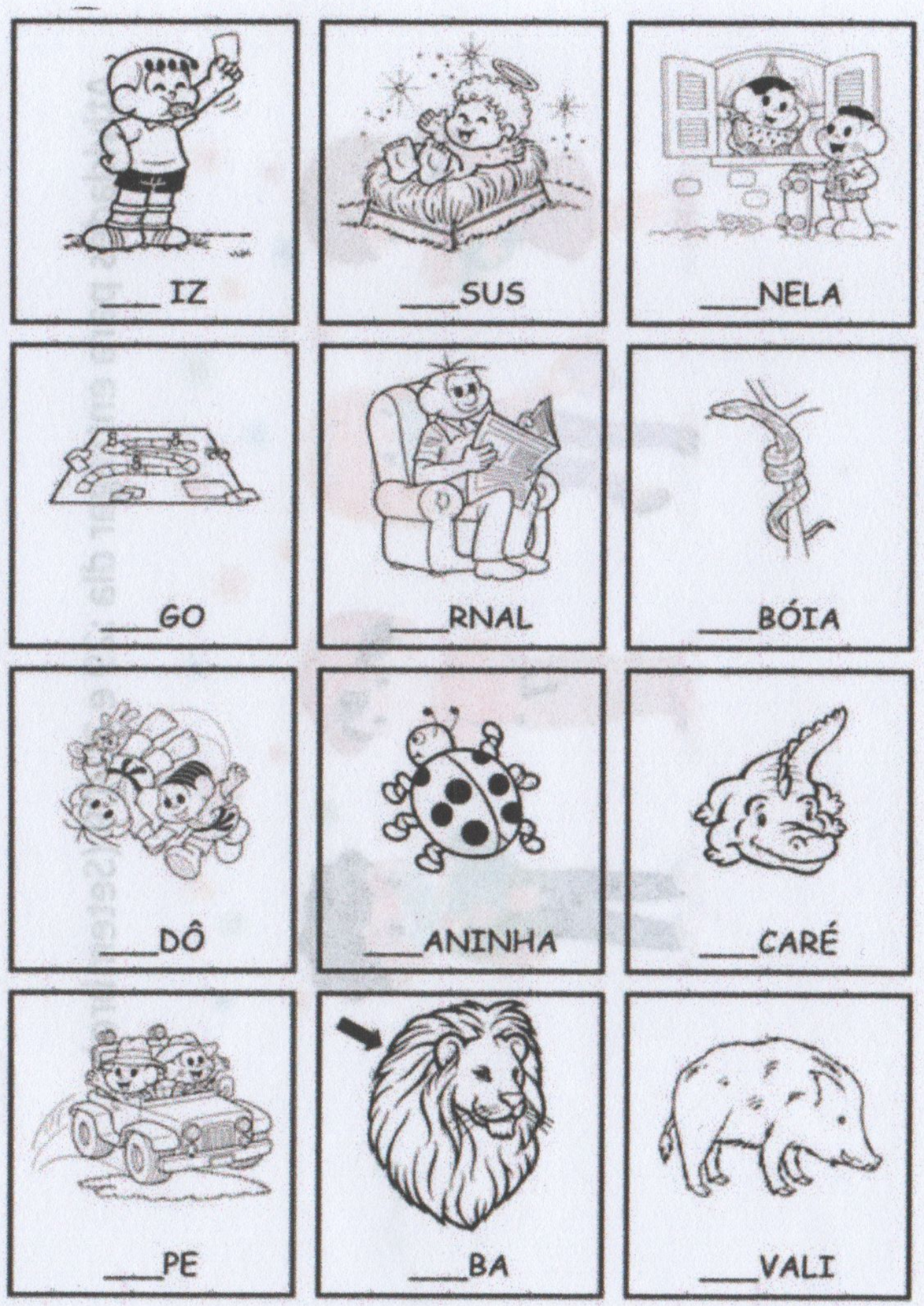

COMPLETE AS PALAVRAS COM AS SÍLABAS QUE ESTÃO FALTANDO:

JA JE JI JO JU

FONTE: ALFABETIZANDO COM MÔNICA E TURMA

LÍNGUA PORTUGUESA

VIMOS MUITAS PALAVRAS COM A LETRA J NO TEXTO. LEIA AS PALAVRAS EMBAIXO DAS FIGURAS E COMPLETE A TABELA COM O QUE SE PEDE

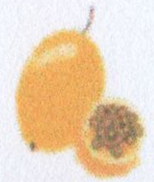

MARACUJÁ

LETRA INICIAL	LETRA FINAL	VOGAIS	CONSOANTES	SÍLABAS

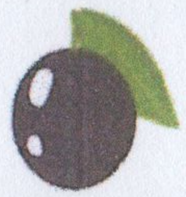

JAMBOLÃO

LETRA INICIAL	LETRA FINAL	VOGAIS	CONSOANTES	SÍLABAS

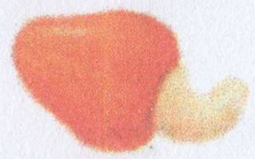

CAJU

LETRA INICIAL	LETRA FINAL	VOGAIS	CONSOANTES	SÍLABAS

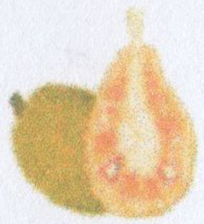

JACA

LETRA INICIAL	LETRA FINAL	VOGAIS	CONSOANTES	SÍLABAS

FONTE: EMANUEL REFORÇO ESCOLAR

MATEMÁTICA

PROBLEMAS

1-

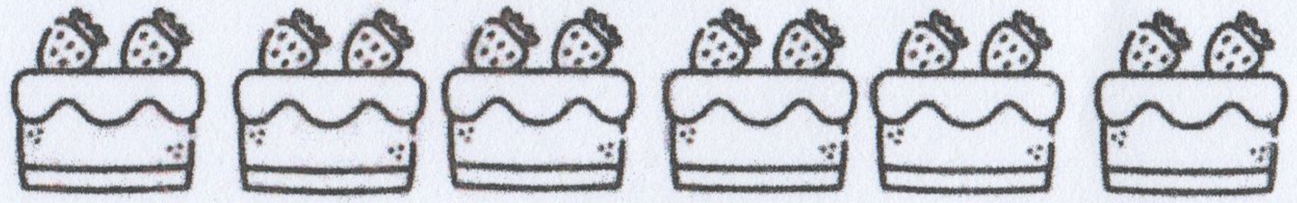

DONA JULIA FEZ 6 BOLOS E COLOCOU 2 MORANGOS EM CADA BOLO. QUANTOS MORANGOS ELA USOU EM TODOS OS BOLOS.

2-

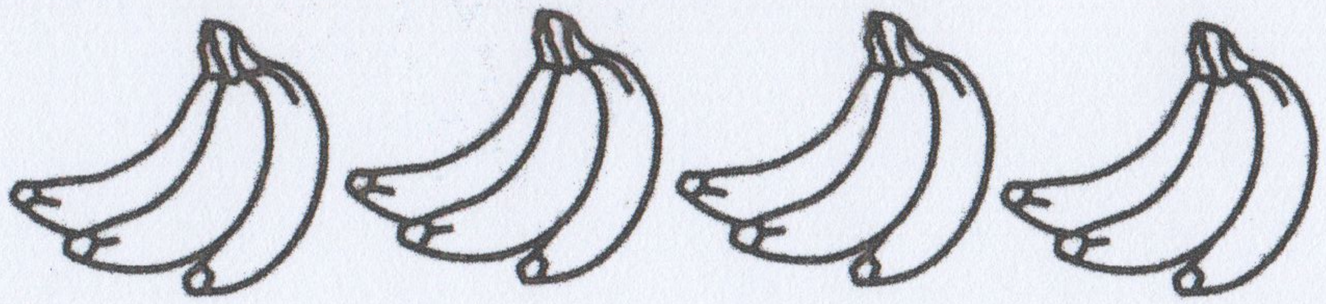

RICARDO FOI NA FEIRA E COMPROU 4 PENCAS DE BANANAS. CADA PENCA TEM 3 BANANAS. QUANTAS BANANAS ELE COMPROU?

FONTE: BLOG DA ISRAELA KOTONA

LÍNGUA PORTUGUESA

LEMBRA DO TEXTO " O JACARÉ JOÃO"?

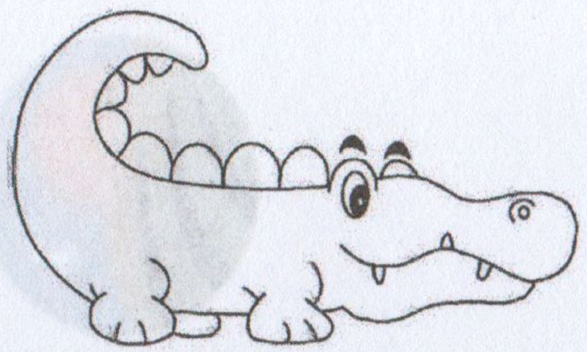

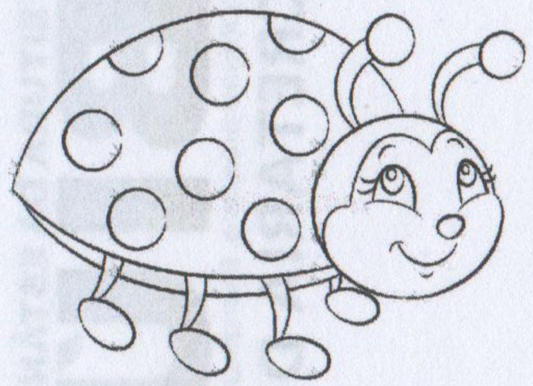

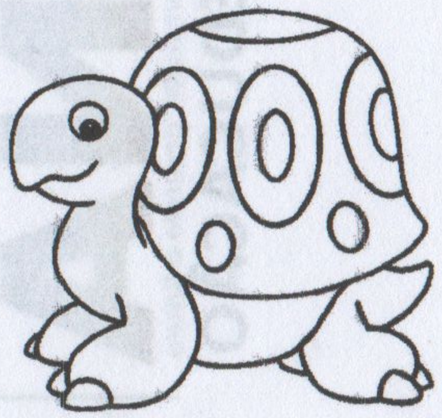

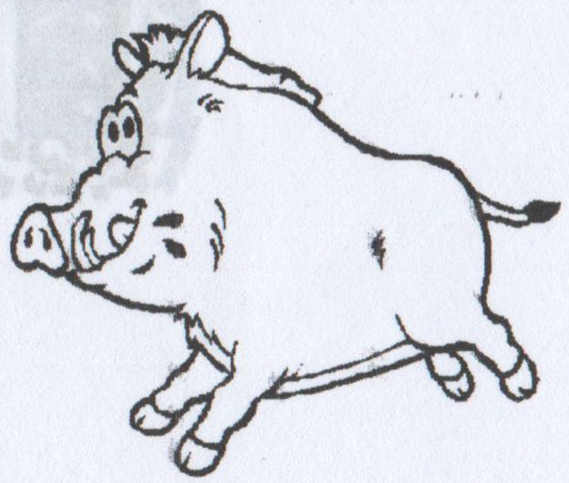

LIGUE OS PERSONAGENS DA HISTÓRIA AOS SEUS NOMES.

JOÃO

JOANA

JULIANO

JOSÉ

FONTE: EMANUEL REFORÇO ESCOLAR

MATEMÁTICA

❖ TROQUE OS DESENHOS PELOS NUMERAIS QUE COMPLETAM A SEQUÊNCIA:

1	2	3	4	5		7		9	10
	12		14	15	16	17	18	19	
21	22	23	24		26	27		29	30
	32	33		35	36	37	38		40
41	42		44	45	46		48	49	50

borboletakids.com.br

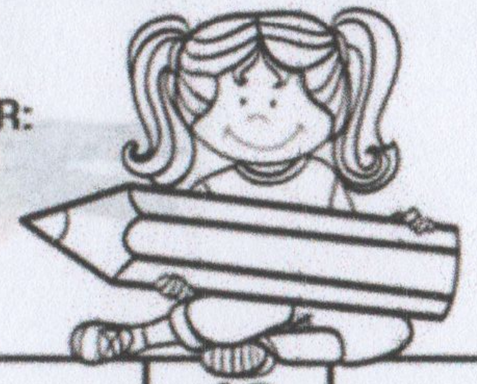

❖ DÊ O ANTECESSOR E O SUCESSOR:

	40	
	18	
	29	
	38	

	43	
	30	
	25	

FONTE: BLOG BORBOLETA KIDS

GEOGRAFIA

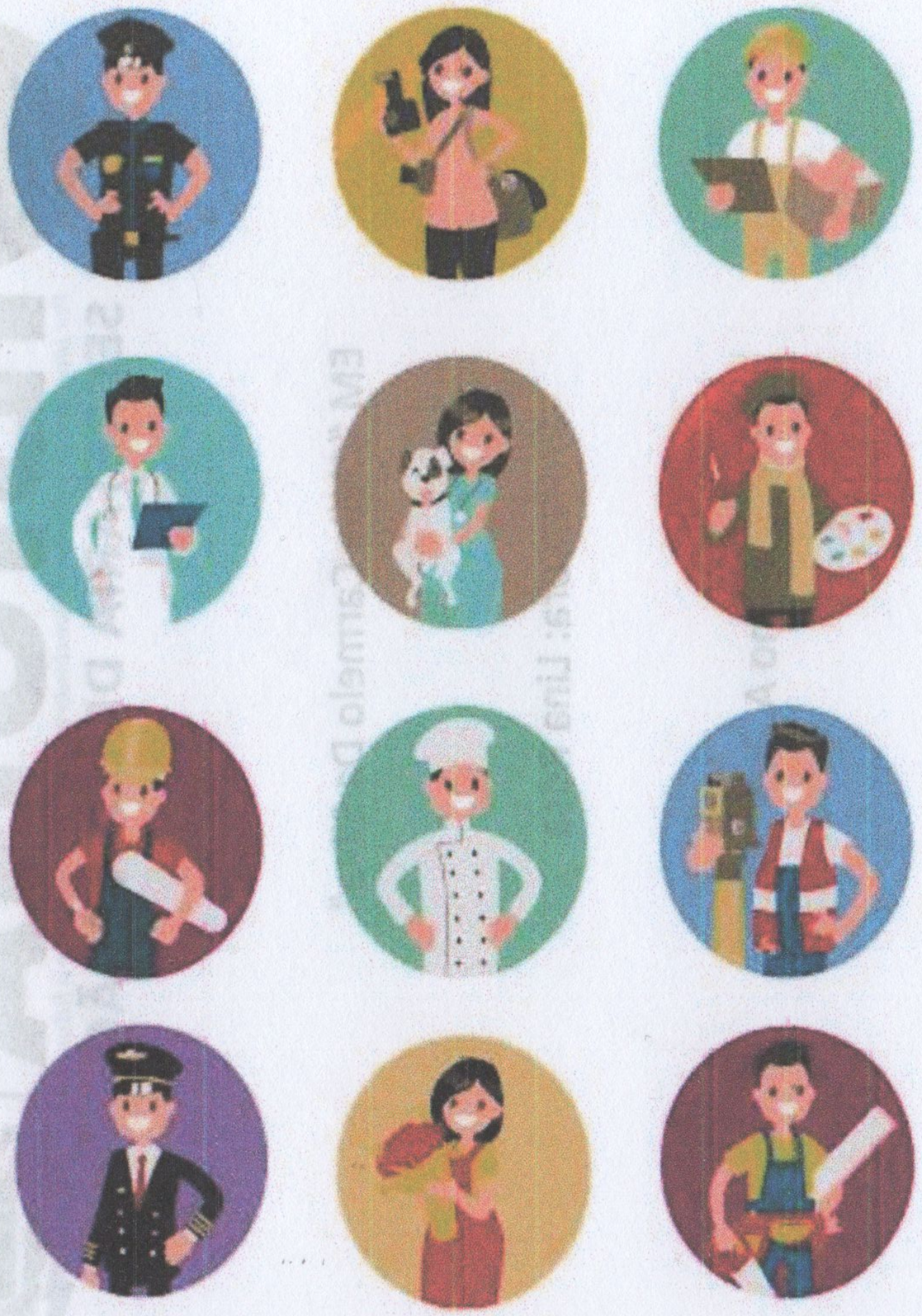

OBSERVE AS FIGURAS A SEGUIR. FALE O NOME DELAS EM VOZ ALTA E DEPOIS CIRCULE AS QUE VOCÊ CONHECE.

FONTE: BLOG PROFISSÃO PROFESSOR

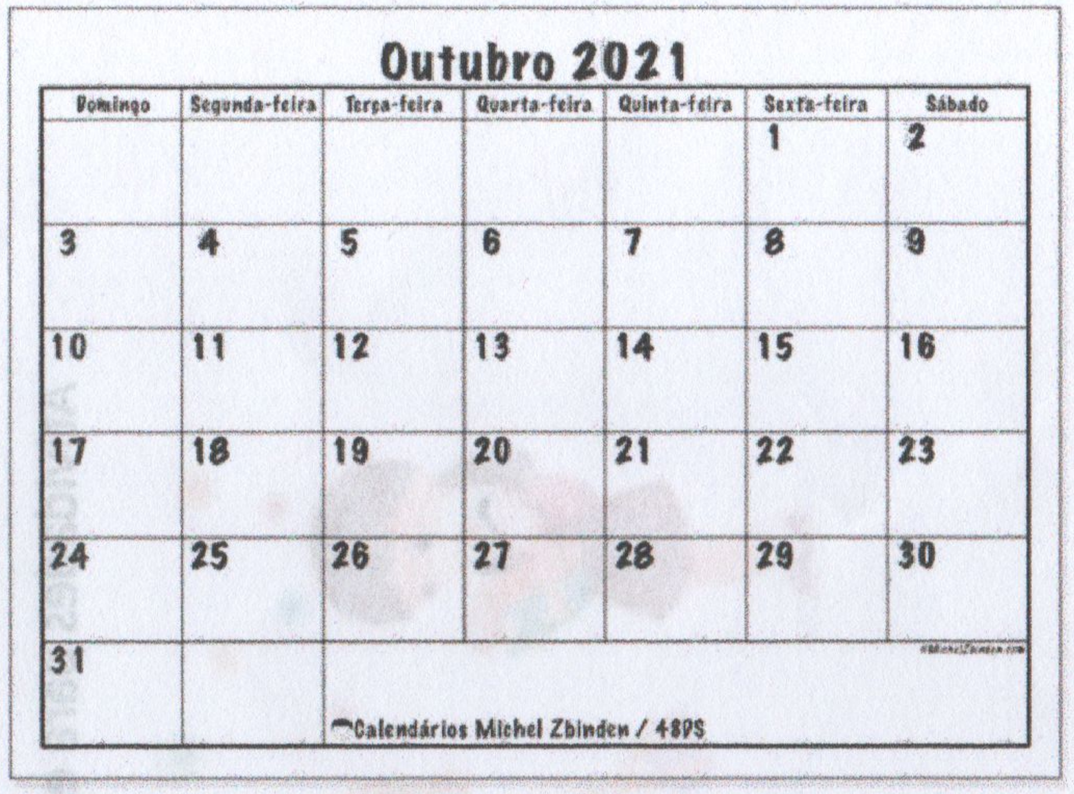

PINTE NO CALENDÁRIO O DIA EM QUE ESTÁ REALIZANDO ESSA ATIVIDADE.

Outubro 2021

Domingo	Segunda-feira	Terça-feira	Quarta-feira	Quinta-feira	Sexta-feira	Sábado
					1	2
3	4	5	6	7	8	9
10	11	12	13	14	15	16
17	18	19	20	21	22	23
24	25	26	27	28	29	30
31						

Calendários Michel Zbinden / 48PS

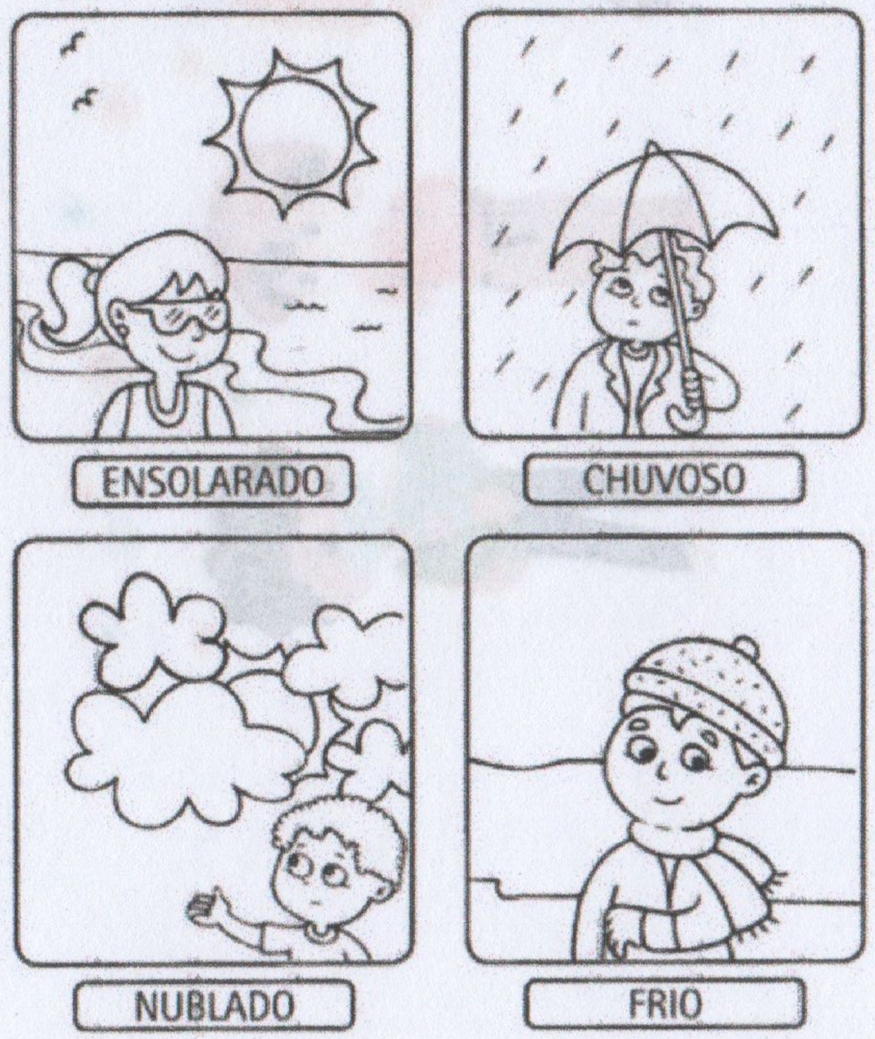

PINTE A IMAGEM QUE DEMONSTRA COMO ESTÁ O TEMPO NO DIA DE HOJE.

Professora Iolanda Sá, 3ªed. (Org.)

LÍNGUA PORTUGUESA

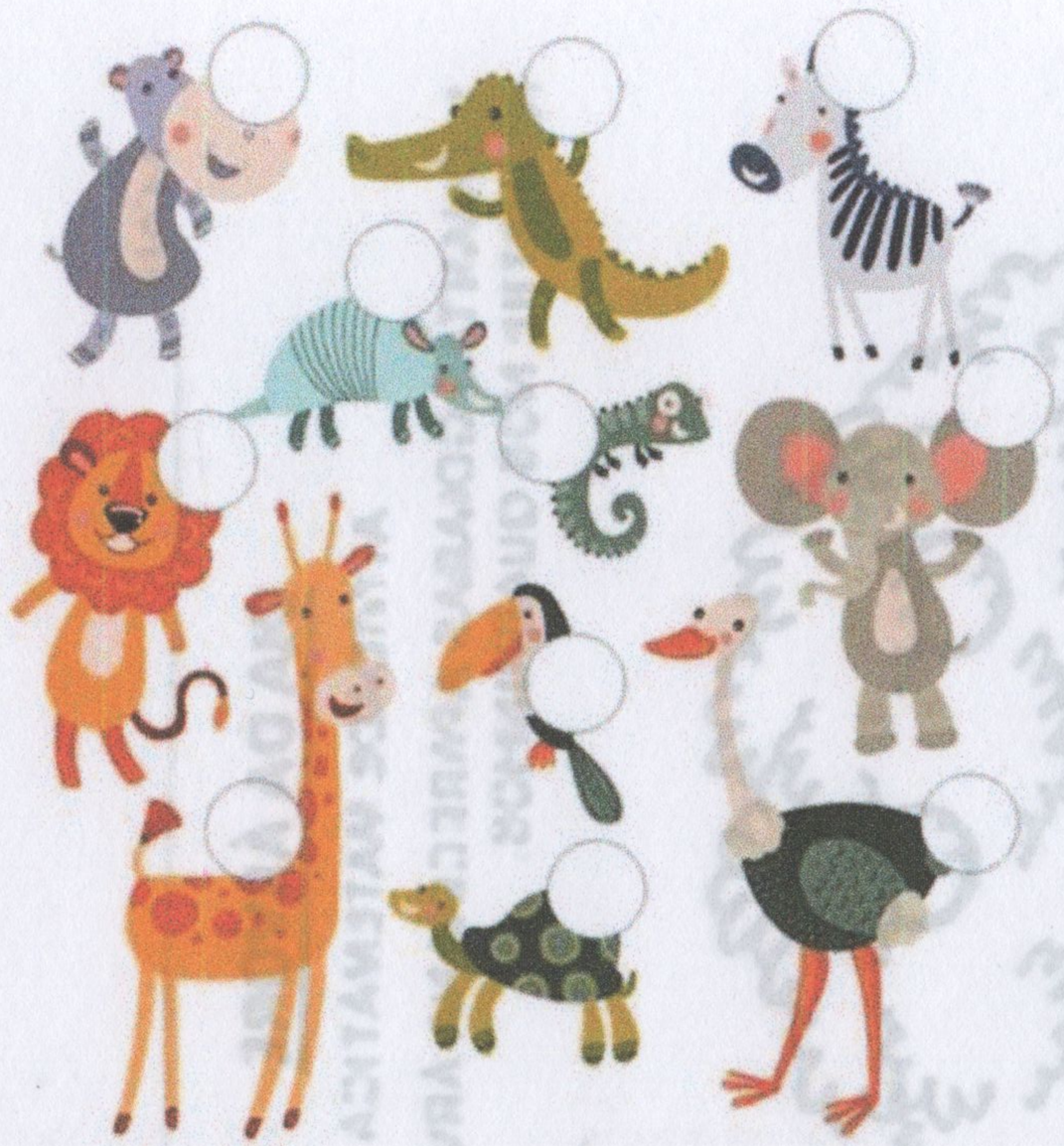

LOCALIZE E NUMERE

1	AVESTRUZ	7	ZEBRA
2	TUCANO	8	ELEFANTE
3	LEÃO	9	IGUANA
4	GIRAFA	10	HIPOPÓTAMO
5	TATU	11	TARTARUGA
6	JACARÉ		

FONTE: EMANUEL REFORÇO ESCOLAR

ARTES

Cores Primárias

CORES PRIMÁRIAS SÃO CORES PURAS, SEM MISTURA. É ATRAVÉS DAS CORES PRIMÁRIAS QUE SE FORMAM TODAS AS OUTRAS CORES.
AS CORES PRIMÁRIAS SÃO: VERMELHO, AMARELO A AZUL.

VERMELHO AZUL AMARELO

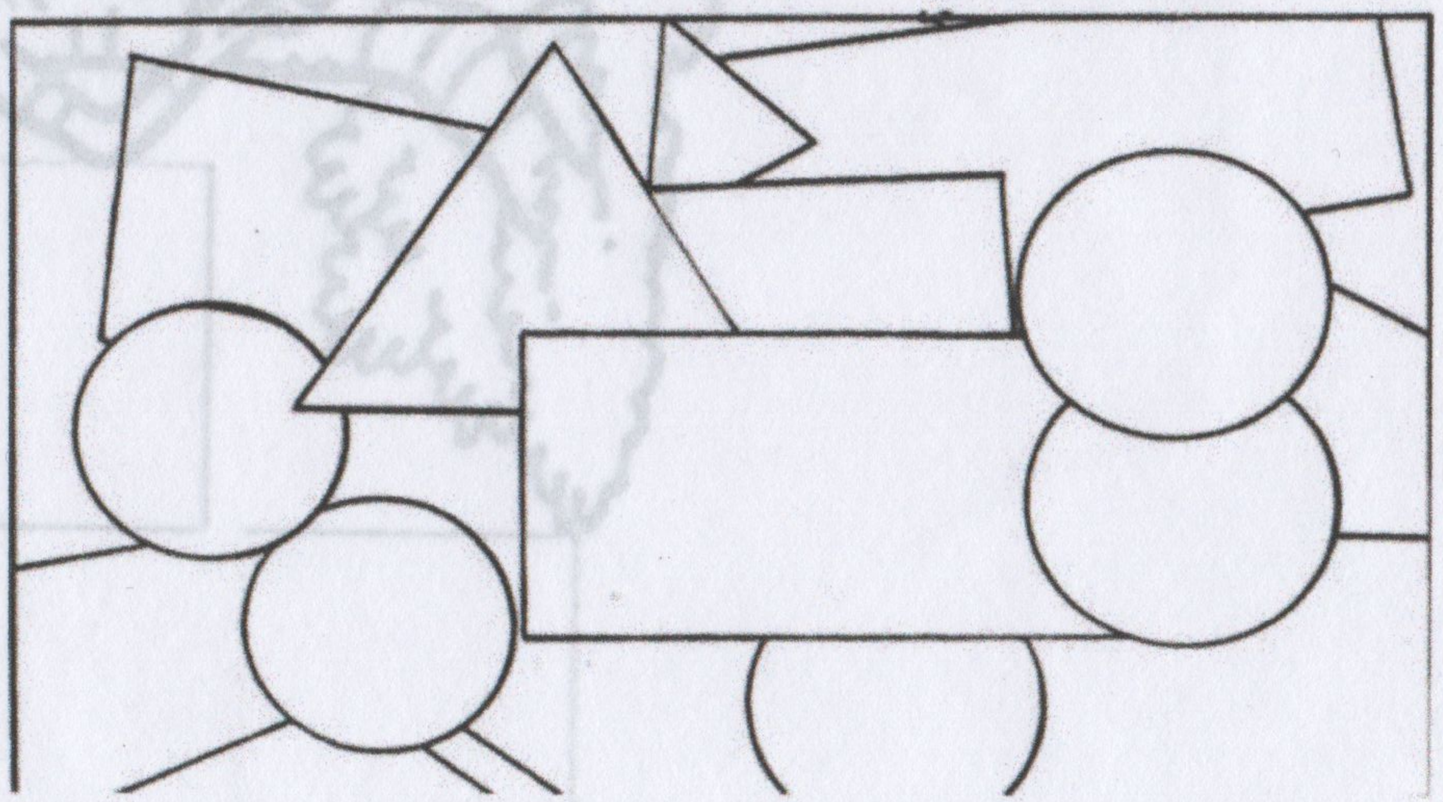

PINTE O DESENHO UTILIZANDO SOMENTE AS CORES PRIMÁRIAS.

FONTE: DOCERO.COM.BR

LÍNGUA PORTUGUESA

FONTE: EMANUEL REFORÇO ESCOLAR

VIMOS MUITAS PALAVRAS COM A LETRA J NO TEXTO, LEIA AS PALAVRAS EMBAIXO DAS FIGURAS E COMPLETE A TABELA COM O QUE SE PEDE:

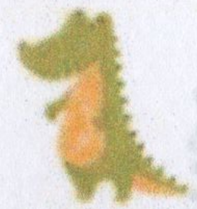

JACARÉ

LETRA INICIAL	LETRA FINAL	VOGAIS	CONSOANTES	SÍLABAS

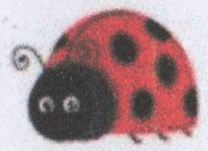

JOANINHA

LETRA INICIAL	LETRA FINAL	VOGAIS	CONSOANTES	SÍLABAS

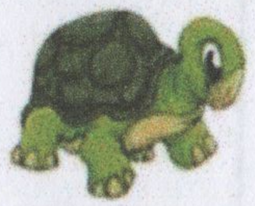

JABUTI

LETRA INICIAL	LETRA FINAL	VOGAIS	CONSOANTES	SÍLABAS

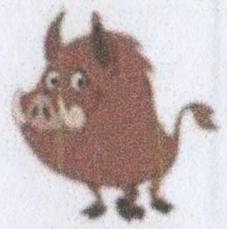

JAVALI

LETRA INICIAL	LETRA FINAL	VOGAIS	CONSOANTES	SÍLABAS

FONTE: EMANUEL REFORÇO ESCOLAR

MATEMÁTICA

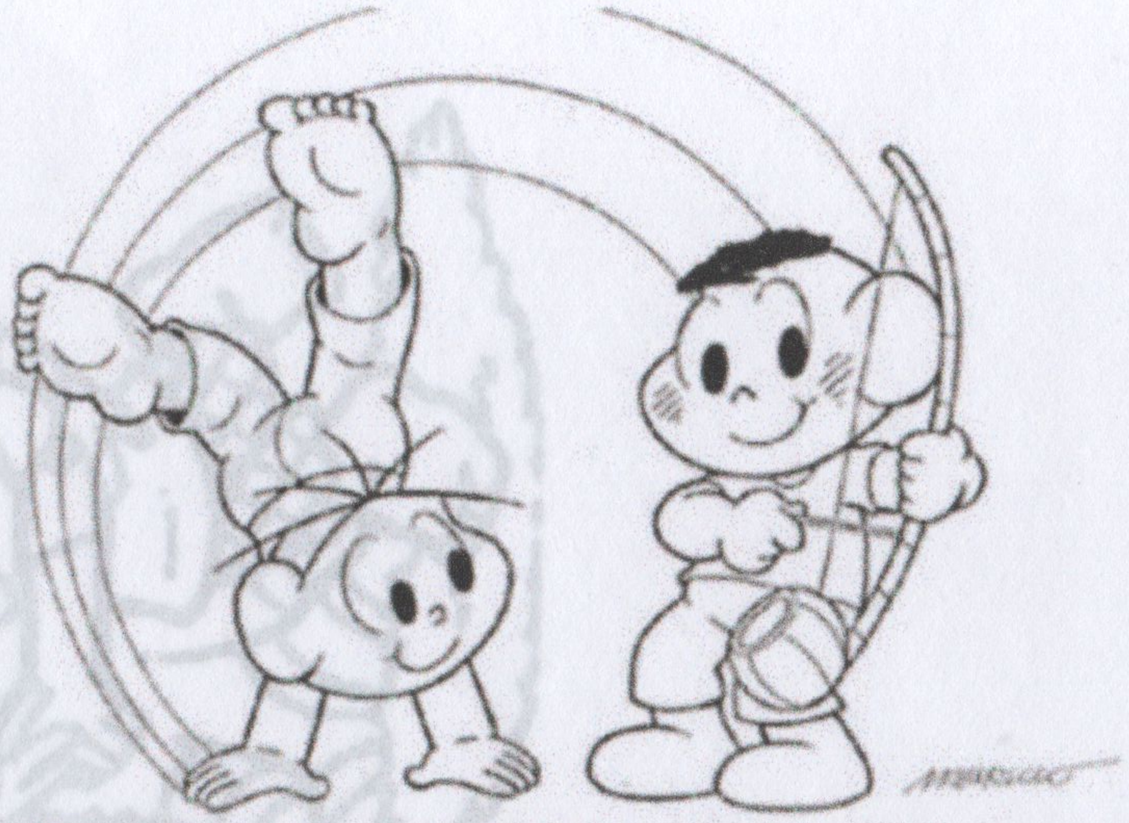

COMPLETE O CALENDÁRIO DO MÊS DE NOVEMBRO.

DOMINGO	SEGUNDA - FEIRA	TERÇA-FEIRA	QUARTA-FEIRA	QUINTA-FEIRA	SEXTA-FEIRA	SABADO
	1		3	4	5	6
7	8	9	10	11		13
14	15	16		18	19	
21		23	24	25	26	27
	29	30				

FONTE: BLOG DA PROF IVANI

MATEMÁTICA

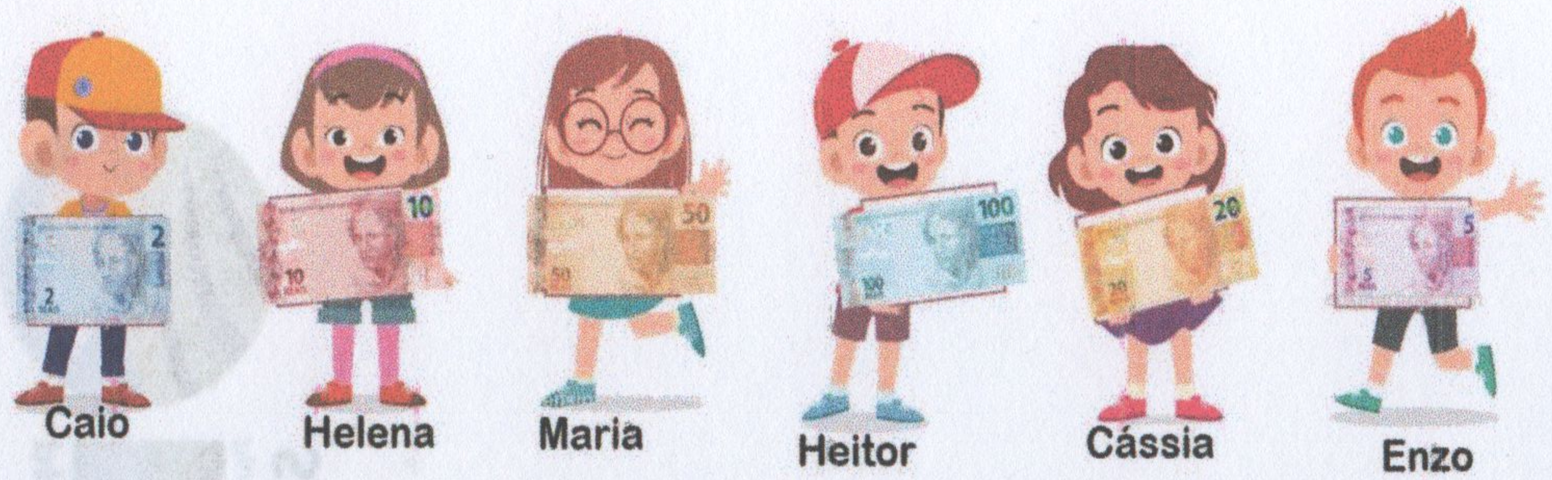

OBSERVE A IMAGEM E RESPONDA:

A) QUEM POSSUI A NOTA QUE VALE DOIS REAIS? _____

B) QUEM POSSUI A NOTA QUE VALE CINCO? _____

C) QUEM POSSUI A NOTA QUE VALE DEZ REAIS? _____

D) QUEM POSSUI A NOTA QUE VALE VINTE REAIS? _____

E) QUEM POSSUI A NOTA QUE VALE CINQUENTA REAIS? _____

F) QUEM POSSUI A NOTA QUE VALE CEM REAIS? _____

G) QUEM TEM A NOTA DE MAIOR VALOR? _____

H) QUEM TEM A NOTA DE MENOR VALOR? _____

FONTE: SITE ENSINAR HOJE.COM

NOSSO DINHEIRO É O **REAL**. O SÍMBOLO DO REAL É **R$**.

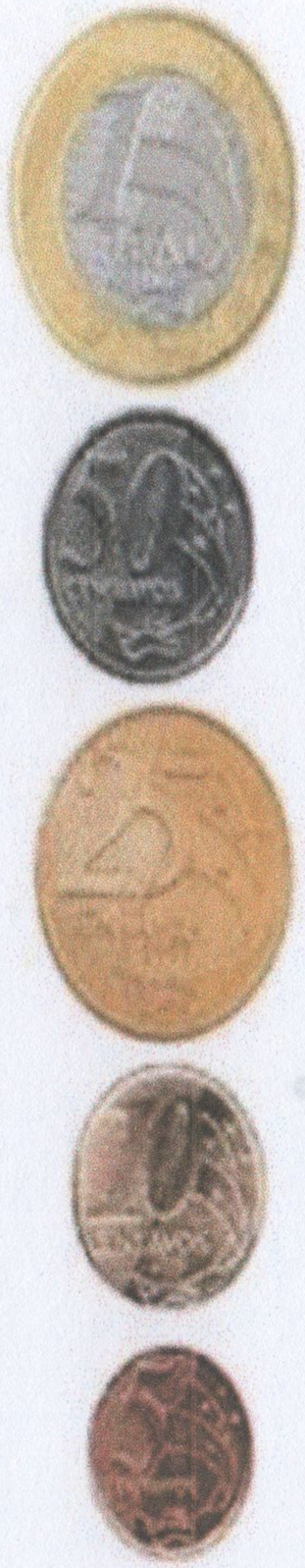

I - LIGUE CORRETAMENTE.

CINCO CENTAVOS

VINTE E CINCO CENTAVOS

UM REAL

CINQUENTA CENTAVOS

DEZ CENTAVOS

FONTE: BLOG AMOR E ENSINA

MATEMÁTICA

VAMOS SOMAR?

ADIÇÃO

a 1 + 3 = ☐	b 5 + 2 = ☐	c 4 + 1 = ☐	d 9 + 3 = ☐	e 6 + 4 = ☐	f 2 + 1 = ☐
g 4 + 5 = ☐	h 7 + 1 = ☐	i 5 + 0 = ☐	j 8 + 2 = ☐	k 3 + 3 = ☐	l 4 + 2 = ☐
m 3 + 5 = ☐	n 9 + 2 = ☐	o 3 + 0 = ☐	p 4 + 3 = ☐	q 7 + 2 = ☐	r 2 + 2 = ☐

SUBTRAÇÃO

RESOLVA COM ATENÇÃO

6 - 5 = ☐	8 - 5 = ☐	7 - 5 = ☐	
7 - 1 = ☐	10 - 1 = ☐	8 - 3 = ☐	3 - 0 = ☐
4 - 0 = ☐	9 - 2 = ☐	7 - 7 = ☐	10 - 4 = ☐
4 - 2 = ☐	8 - 5 = ☐	10 - 2 = ☐	2 - 0 = ☐
		7 - 0 = ☐	5 - 4 = ☐
		10 - 5 = ☐	9 - 5 = ☐

www.amorensino.com.br

NOME: _____

POEMAS –PROBLEMAS

www.amorensino.com.br

NO PARQUINHO DA ESCOLA
10 MENINAS NO BALANÇO
6 MENINOS ESCORREGANDO
2 NO BANCO DO DESCANSO!

QUANTAS CRIANÇAS BRINCANDO? ☐

ANA 2 COPOS DE CALDO DE CANA
MARCEL 3 COPOS DE MEL
IRACI TOMA 1 COPO DE AÇAÍ
4 COPOS DE ÁGUA A ISABEL!

QUANTOS COPOS CONTEI POR AQUI? ☐

PARA O LANCHE DA TARDE
DUAS PIZZAS FORAM PEDIDAS,
SENDO EM CADA UMA 6 PARTES
APENAS 9 FORAM COMIDAS!

QUANTAS PARTES SOBRARAM DA PIZZA? ☐